SINDHI HIGH SCHOOL,HEBBAL
SUMMATIVE ASSESSMENT - II (2015-16)
SUBJECT:- COMPUTER SCIENCE

NAME _____ MARKS:- 30

CLASS – V SEC:____ ROLL NO _____ TIME:- 1hrs

DATE _____ NO. OF SIDES:- 04

****

I. Fill in the blanks: (2½)

1. When you select a picture an additional tab called the _____ tab appears on the ribbon.
2. A _____ is a page containing a grid of cells made up of rows & columns.
3. The _____ command in the cells group on the Home tab has the options to change row height & column width.
4. A _____ is a collection of one or more related web pages, linked together through a system of hyperlinks.
5. A _____ is a small USB device that allows you to access the internet through a mobile broad band connection.

II. Write T for true statement & F for the false one: (2½)

1. The way one slide follows the other on the screen is called an animation ( )
2. The type of data that can be entered in excel 2013 are numbers, text & formulas ( )
3. You cannot change the row height or the column width manually ( )
4. You should use all caps in your mails or online messages ( )
5. The interest is a huge network of computers around the world ( )

III. Answer the following questions: (any 5). (10)

1. What does animation mean? What are the four animation effects group available in PowerPoint?

_____

_____

_____

_____

_____

2. How will you create a new worksheet?

_____

_____

_____

_____

3. What is the difference between copying & moving a cell range?

_____

_____

_____

_____

_____

4. Give any two uses of the Internet.

_____

_____

_____

5. Define Netiquette. Mention any two points you need to keep in while on the Internet.

_____

_____

_____

_____

_____

6. What is the difference between the Name box & the Formula Bar?

_____

_____

_____

_____

_____

IV. Who am I? **(2½)**

1. I am the special effect that appears when you move from one slide to the next : _____
2. I am a useful spreadsheet program : _____
3. I am the intersection between a row & column: _____

4. I am a device that allows a computer to connect & communicate with other Computers:_____

5. I am a message sent via Internet:_____

V. Observed the figure given below & answer the questions that follow. (5)

1.

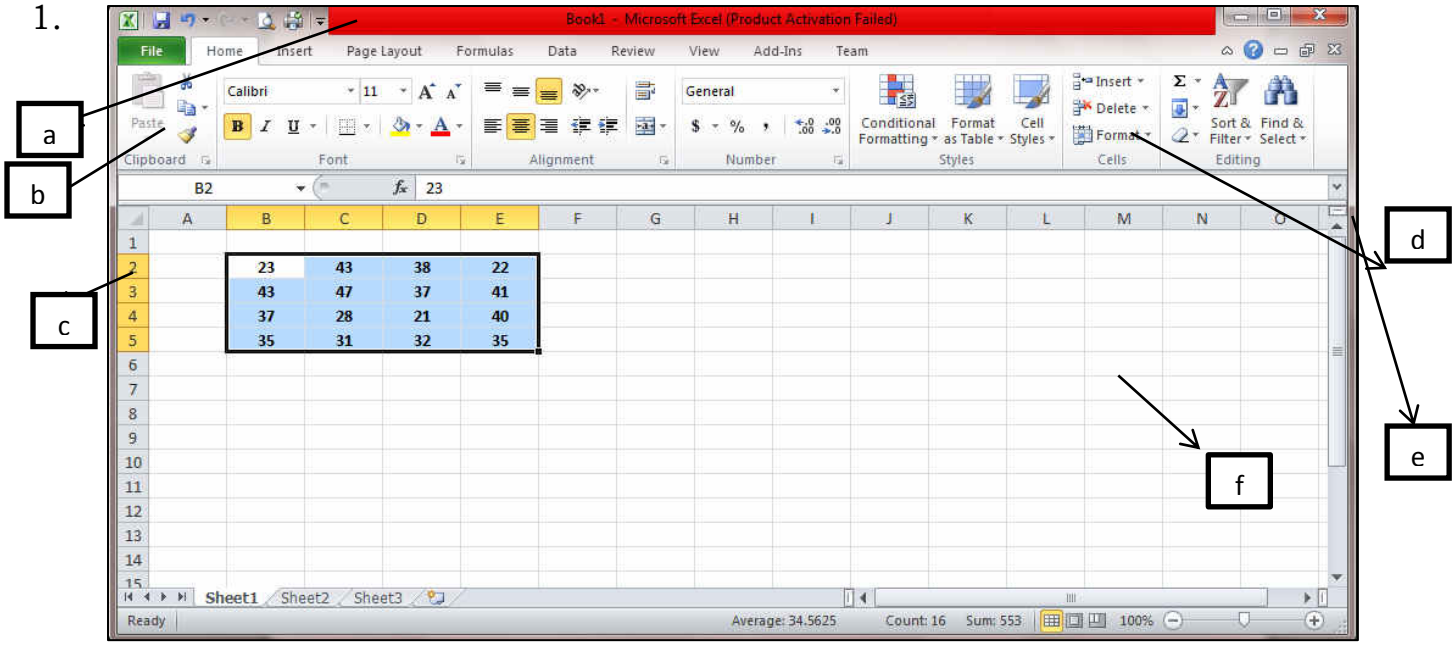

i. Name the cell range selected in the given worksheet.

_____

ii. Name the bar where the value of the first cell of the range appears.

_____

iii. How many worksheets are there in a blank workbook by default?

_____

iv. How can you get more sheets?

_____

v. How will you select Column D?

_____

vi. Label any five parts in excel window.

a. _____ b. _____

c. _____ d. _____

e. _____ f. _____

VI. Identify the following Icons: (any 5) **(2½)**

1. 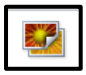 - _____
2. 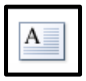 - _____
3. 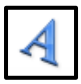 - _____
4. 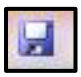 - _____
5. 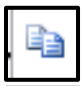 - _____
6. 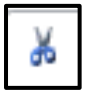 - _____

VII. Word search: (any 5) **(2½)**

F	H	E	S	A	U	R	U	I
O	A	F	I	L	E	W	X	N
R	L	A	Y	O	U	T	S	S
M	V	S	C	O	L	O	R	E
U	E	V	D	A	T	A	E	R
L	S	I	L	E	M	A	R	T
A	E	R	T	I	C	A	L	M
S	P	H	O	M	E	N	G	E

VIII. Expand the following: (any 5) **(2½)**

1. OMPURETC - _____
2. NMAIAONTI - _____
3. OOKBWROK - _____
4. NETPRAA - _____
5. TRNIENTE - _____
6. ORFATM - _____

****

SINDHI HIGH SCHOOL
SUMMATIVE ASSESSMENT - II (2015-16)
SUBJECT:- L2 KANNADA

NAME _____ MARKS:- 90

CLASS – V SEC:____ ROLL NO _____ TIME:- 2 ½ hrs

DATE _____ NO. OF SIDES:-10

I. (ಅ) ಈ ಗದ್ಯಭಾಗವನ್ನು ಓದಿ, ಕೆಳಗಿನ ಪ್ರಶ್ನೆಗಳಿಗೆ ಉತ್ತರಿಸಿ.

ಗಡಿಯಾರಕ್ಕೆ ವಿಶ್ರಾಂತಿ ಎಂಬುದಿಲ್ಲ. ನಾವು ನಿಂತರೂ, ಕುಳಿತರೂ, ಮಲಗಿದರೂ ಅದು ಮಾತ್ರ ತನ್ನ ಕೆಲಸವನ್ನು ಮಾಡುತ್ತಲೇ ಇರುತ್ತದೆ. ಆದ್ದರಿಂದಲೇ ವೇಳೆಗೆ ಮಹತ್ವವಾದ ಸ್ಥಾನವಿದೆ.'ಮುತ್ತಿಗಿಂತ ಹೊತ್ತು ಉತ್ತಮ' ಎಂಬ ಗಾದೆಯ ಮಾತೂ ಇದೆ.

ಸಮಯದ ಮಹತ್ವವನ್ನು ಅರಿತವನು ವ್ಯರ್ಥವಾಗಿ ಕಾಲ ಕಳೆಯದೆ ಪುಸ್ತಕಗಳನ್ನು ಓದುವುದರಿಂದ ಸಮಯದ ಸದುಪಯೋಗ ಪಡಿಸಿಕೊಳ್ಳಬಹುದು. ಇದರಿಂದ ಮಾನವನ ಶಾರೀರಿಕ , ಬೌದ್ಧಿಕ ಮತ್ತು ಮಾನಸಿಕ ಬೆಳವಣಿಗೆಯಾಗುವುದು. ಸಮಯವನ್ನು ನಿಲ್ಲಿಸುವುದಕ್ಕಾಗಲಿ ಅಥವಾ ಶೇಖರಣೆ ಮಾಡುವುದಕ್ಕಾಗಲಿ ಆಗುವುದಿಲ್ಲ. ಕಳೆದ ಸಮಯವನ್ನು ಎಂದಿಗೂ ಮತ್ತೆ ಪಡೆಯಲೂ ಸಾಧ್ಯವಿಲ್ಲ. ಆದ್ದರಿಂದ ಅದನ್ನು ಮಣ್ಣಿನಲ್ಲಿ ಸೋರುವ ನೀರಿಗೆ ಹೋಲಿಸಲಾಗಿದೆ.

1. ಸಮಯವನ್ನು ಹೇಗೆ ಸದುಪಯೋಗ ಪಡಿಸಿಕೊಳ್ಳಬಹುದು? ಇದರಿಂದಾಗುವ ಅನುಕೂಲಗಳೇನು? **(2)**

_____

_____

_____

2. ಗಡಿಯಾರವು ಹೇಗೆ ಕೆಲಸ ಮಾಡುತ್ತದೆ ? **(2)**

_____

_____

_____

3. ಈ ಗದ್ಯಭಾಗದಲ್ಲಿರುವ ಗಾದೆ ಮಾತನ್ನು ಬರೆಯಿರಿ. **(1)**

_____

4. ಸಮಯವನ್ನು ಯಾವುದಕ್ಕೆ ಹೋಲಿಸಲಾಗಿದೆ ? **(1)**

(ಆ) ಈ ಪದ್ಯಭಾಗವನ್ನು ಓದಿ, ಕೆಳಗಿನ ಪ್ರಶ್ನೆಗಳಿಗೆ ಉತ್ತರಿಸಿ.

ಬಿಸಿಲ ಝಳಕೆ ಕಡಲ ನೀರು
ಆವಿಯಾಯಿತು.
ಆವಿಯಾಗಿ ನೆಲದ ಕಡೆಗೆ
ಬೀಸಿ ಬಂದಿತು. (1)

ನೆಲದ ಮೇಲೆ ಬೆಟ್ಟ ಗುಡ್ಡ
ಅಡ್ಡವಾಯಿತು.
ತಡೆದು ನಿಂತ ಮೋಡವೆಲ್ಲ
ಮೇಲಕೇರಿತು. (2)

ಘಳಿಗೆಯೊಳಗೆ ಬಾನು ತುಂಬ
ಮೋಡ ಕವಿಯಿತು.
ಮಿಂಚು ಮಿಂಚಿ ಜಗವು ಬೆಳಗಿ
ಗುಡುಗು ಗುಡುಗಿತು. (3)

ಮೋಡ ಮೇಲಕೇರಿದಾಗ
ತಂಪು ತಗುಲಿತು.
ಆವಿ ತಣಿದು ಭಾರವಾಗಿ
ಕುಸಿಯತೊಡಗಿತು. (4)

ಮುತ್ತಿನಂಥ ಮಳೆಯ ನೀರು
ಕೆಳಗೆ ಸುರಿಯಿತು
ಕೆರೆಯು ತೊರೆಯು ಹಳ್ಳ ಹೊಳೆಯು
ತುಂಬಿ ಹರಿಯಿತು. (5)

1. ಮಳೆಯ ನೀರಿನಿಂದ ಏನೇನು ತುಂಬಿ ಹರಿಯಿತು? **(2)**

---

2. ಬಿಸಿಲ ಝಳಕೆ ಕಡಲ ನೀರು ಏನಾಯಿತು? ಅದು ಯಾವ ಕಡೆಗೆ ಬೀಸಿ ಬಂದಿತು? **(2)**

---

3. ಮೋಡ ಮೇಲಕ್ಕೇರಿದಾಗ ಏನು ತಗುಲಿತು? **(1)**

---

4. ಮೋಡಕ್ಕೆ ಯಾವುದು ಅಡ್ಡವಾಯಿತು? **(1)**

ವಿಭಾಗ – ೨

II. (ಅ) ಯಾವುದಾದರೂ <u>ಒಂದು</u> ವಿಷಯವನ್ನು ಕುರಿತು 8–10 ವಾಕ್ಯಗಳಲ್ಲಿ ಪ್ರಬಂಧ ಬರೆಯಿರಿ : (1x6=6)

1. ನೀವು ಮಾಡಿದ ಸೇವೆ 2. ಕಾಡುಗಳ ಸಂರಕ್ಷಣೆ 3. ದೂರದರ್ಶನ

(ಆ) ನಿಮ್ಮ ಹುಟ್ಟು ಹಬ್ಬಕ್ಕೆ ಆಹ್ವಾನಿಸಿ , ಗೆಳೆಯ/ ಗೆಳತಿಗೆ ಒಂದು ಪತ್ರವನ್ನು ಬರೆಯಿರಿ : (4)

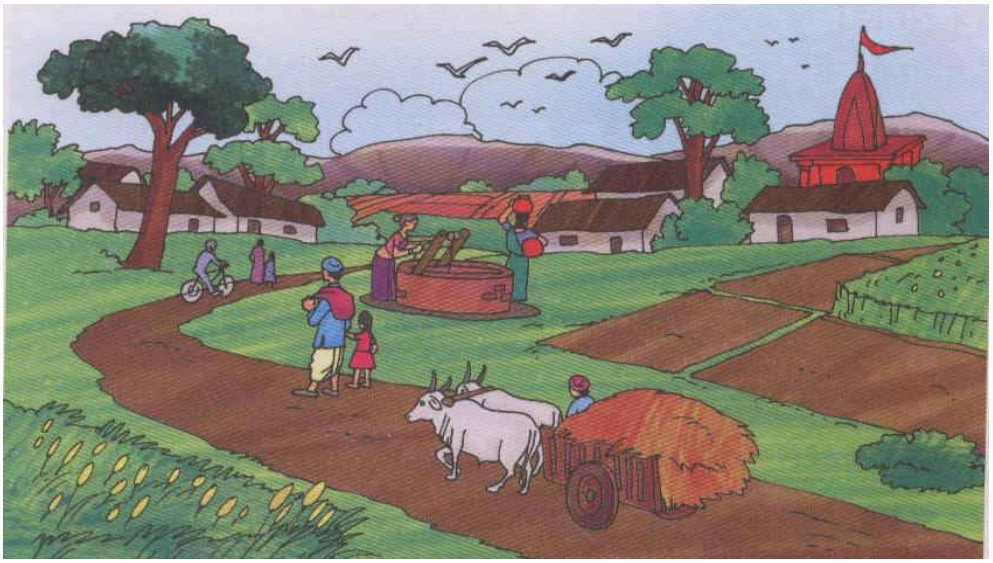

(ಇ) ಈ ಚಿತ್ರವನ್ನು ನೋಡಿ, ನಿಮ್ಮ ಅನಿಸಿಕೆಯನ್ನು ಬರೆಯಿರಿ : (4)

III. (ಅ) ಹೋಲಿಕೆಯಂತೆ ಬರೆಯಿರಿ : (2)

1. ಚೇತನ : ನೂತನ : : ಭೂಷಣ : _____

2. ನಮ್ಮ + ಎಲ್ಲರ = ನಮ್ಮೆಲ್ಲರ : : ಬಿಲ+ಒಂದು= : _____

3. ಸೇವಕ : ಸೇವಕಿ : : ಹೆಂಗಸು : _____

4. ನೋವು – ನಲಿವು : ಜೋಡಿಪದ : ಸಾಲು– ಸಾಲು :----------

(ಆ) ಈ ಕೆಳಗಿನ ಪ್ರಶ್ನೆಗಳಿಗೆ ಸೂಚನೆಯಂತೆ ಉತ್ತರಿಸಿ. (1x12=12)

1.ಸಮಾನಾರ್ಥ ಬರೆಯಿರಿ:–

ಅ) ಕಪಟ =_____ ಆ) ನೀರು =_____

ಇ) ಉತ್ಸಾಹ = _____ ಈ) ಸೈನಿಕ =_____

2. ವಿರುದ್ಧಾರ್ಥಕ ಪದ ಬರೆಯಿರಿ:–

ಅ) ಆರೋಗ್ಯ X _____ ಆ) ಸಜೀವ X _____

ಇ) ನಿಧಾನ X _____ ಈ) ಕ್ರಮ X _____

3. ವಿಭಕ್ತಿ ಹೆಸರಿಸಿ.

ಅ) ತಾಯಿಯು ---------- ಆ) ಮೈದಾನದಲ್ಲಿ ---------

4. ಕ್ರಿಯಾಪದಗಳನ್ನು ಗುರ್ತಿಸಿ– ಹುಡುಗನು ಮರವನ್ನು ಹತ್ತಿ , ಹಣ್ಣನ್ನು ಕಿತ್ತನು.

---

5. ಸ್ವಂತ ವಾಕ್ಯದಲ್ಲಿ ಬಳಸಿ ಬರೆಯಿರಿ– ಹಿಂಬಾಲಿಸು:

---

6. ಅಂಕಿತ ನಾಮ ಮತ್ತು ಸರ್ವನಾಮವನ್ನು ಗುರ್ತಿಸಿ:

ಲವ–ಕುಶರು ವೀರಾವೇಷದಿಂದ ಹೋರಾಡುತ್ತಾ ತಮ್ಮನ್ನೇ ಮರೆತರು.

---

7. ನಾನಾರ್ಥ ತಿಳಿಸಿ: ಫಲ : ---------- , ---------

8. ಭವಿಷ್ಯತ್ ಕಾಲದಲ್ಲಿ ಬರೆಯಿರಿ : ಸೀಮಾಳ ಗೆಳೆಯರು ಮನೆಗೆ ಬಂದರು.

---

9. ಪ್ರಶ್ನಾರ್ಥಕ ವಾಕ್ಯಗಳನ್ನಾಗಿ ಮಾಡಿರಿ: ರಮೇಶನು ಮೈಸೂರಿಗೆ ಹೋದನು.

---

10. ಈ ಗಾದೆ ಮಾತನ್ನು ಪೂರ್ತಿ ಮಾಡಿ:

(ಅ) ಸಿರಿತನಕ್ಕಿಂತಲೂ _____ (ಆ)ಸಜ್ಜನರ ಸಂಗ_____

ವಿಭಾಗ – 4

IV (ಅ) ಈ ಕೆಳಗಿನ ಪ್ರತಿಯೊಂದು ಪ್ರಶ್ನೆಗೂ ನಾಲ್ಕು ಉತ್ತರಗಳನ್ನು ಕೊಟ್ಟಿದೆ, ಸರಿಯಾದ ಉತ್ತರವನ್ನು ಆರಿಸಿ ಬರೆಯಿರಿ. (1x14= 14)

1. ನಗೆಯನ್ನು ಬೀರುವ _____ ಕಪಟವ ಅರಿಯದ ಮನವಿರಬೇಕು .

(ಅ) ಮಗುವಿಂತೆ (ಆ) ಹುಡುಗನಂತೆ (ಇ) ಹುಡುಗಿಯಂತೆ (ಈ) ಮಕ್ಕಳಂತೆ

2. ತಿಮ್ಮಕ್ಕನವರು _____ಜಿಲ್ಲೆಯ ಒಂದು ಪುಟ್ಟ ಗ್ರಾಮದಲ್ಲಿ ಜನಿಸಿದರು .

(ಅ) ಕೋಲಾರ (ಆ)ಮಂಡ್ಯ (ಇ) ತುಮಕೂರು (ಈ) ತುರುವೇಕೆರೆ

3. ಮೈದಾನದಲ್ಲಿ ಆಡುತ್ತಿದ್ದಾಗ ಎಡವಿ ಬಿದ್ದವನು _____

(ಅ) ಸುಂದರ (ಆ) ರಘು (ಇ) ಶಂಕರ (ಈ) ಶೇಖರ್

4. ಕುಚೇಲನು _____ ಒತ್ತಾಯಕ್ಕೆ ಮಣಿದು ಕೃಷ್ಣನ ಮನೆಗೆ ಹೋದನು .

(ಅ) ತಾಯಿಯ (ಆ) ಹೆಂಡತಿಯ (ಇ) ಮಕ್ಕಳ (ಈ) ಗೆಳೆಯರ

5. ಭಾರತೀಯರು ಬ್ರಿಟೀಷರ ಅಧೀನದಲ್ಲಿ _____ರಂತೆ ಬಾಳಬೇಕಿತ್ತು.

(ಅ) ಕೀಳುಜನ (ಆ) ಆಳು (ಇ) ಗುಲಾಮ (ಈ) ಪರಕೀಯ

6. ಗಾಣವನ್ನು ಎಳೆಯುವುದು _____

(ಅ) ಎತ್ತು (ಆ) ಹಸು (ಇ) ಎಮ್ಮೆ (ಈ) ಕೋಣ

7. ಮೂರ್ಛೆ ಹೋದಾಗ ನೀರಿನಿಂದ _____ ಒರೆಸಿ, ನೀರು ಕುಡಿಸಬೇಕು .

(ಅ) ಕೈಗಳು (ಆ) ಕಾಲು (ಇ) ತಲೆ (ಈ) ಮುಖ

8. ಮನುಜನು ತನ್ನ _____ ಕಾಡನ್ನು ನಾಶ ಮಾಡುತ್ತಿದ್ದಾನೆ .

(ಅ) ಆಸೆಗಾಗಿ (ಆ) ಸ್ವಾರ್ಥಕ್ಕಾಗಿ (ಇ) ದುರಾಸೆಗಾಗಿ (ಈ) ಹಣಕ್ಕಾಗಿ

9 'ಎಲ್ಲರೂ ಹೊರ ಬನ್ನಿ ಇಲ್ಲಿ ಏನೂ ಅಪಾಯವಿಲ್ಲ' ಎಂದು ತನ್ನ ಸ್ನೇಹಿತರನ್ನು ಕೂಗಿದವರು _____

(ಅ) ಜಿಂಕೆ (ಆ) ಆಮೆ (ಇ) ಇಲಿ (ಈ) ಕಾಗೆ

10. _____ ಹುಟ್ಟಿದ ದಿನವನ್ನು ಸಹ ರಾಷ್ಟ್ರೀಯ ಹಬ್ಬವನ್ನಾಗಿ ಆಚರಿಸುತ್ತೇವೆ .

(ಅ)ಕುವೆಂಪು (ಆ) ಸರ್ವಜ್ಞ (ಇ) ಅಂಬೇಡ್ಕರ್ (ಈ) ಶ್ರೀಕೃಷ್ಣ

11. ತಿಮ್ಮಕ್ಕನಿಗೆ ಬಂದ ಬಿರುದು _____

(ಅ) ಇಂದಿರಾಪ್ರಿಯದರ್ಶಿನಿ (ಆ) ಇಂದಿರಾಗಾಂಧಿ

(ಇ) ಭಾರತರತ್ನ (ಈ) ಕರ್ನಾಟಕರತ್ನ

12. ಜ್ಯೋತಿಯ ಹಾಗೆ _____ ಕಳೆಯುವ ಗುಣವಿರಬೇಕು .

(ಅ) ಮನವನು (ಆ) ತನುವನು (ಇ) ತಮವನು (ಈ) ಬೆಳಕನು

13. ಸ್ನೇಹಿತರೊಡನೆ ಯಾವುದೇ ಸಂಗತಿಯನ್ನು ಮುಚ್ಚಿಡುವುದು _____

(ಅ) ಅನುಮಾನ (ಆ) ಅಪಮಾನ (ಇ) ಅಪರಾಧ (ಈ) ಅಪಘಾತ

14. ತಿಮ್ಮಕ್ಕ ಪ್ರಶಸ್ತಿಯ ಹಣವನ್ನು _____ ದಾನ ಮಾಡಿದಳು .

(ಅ) ಅನಾಥಾಲಯ (ಆ) ಸಮಾಜ ಕಲ್ಯಾಣಕ್ಕೆ

(ಇ) ಶಾಲೆ ತೆರೆಯಲು (ಈ) ಬಡಮಕ್ಕಳ

(ಆ) ಈ ಪ್ರಶ್ನೆಗಳಿಗೆ ಎರಡು– ಮೂರು ವಾಕ್ಯದಲ್ಲಿ ಉತ್ತರಿಸಿ:– (2 x 4 = 8)

1. ಬೇಟೆಗಾರನಿಗೆ ಆಶ್ಚರ್ಯವಾದದ್ದು ಏಕೆ?

_____

_____

_____

2. ಈ ಜಗತ್ತಿನಲ್ಲಿ ಕತ್ತಲು ಉಂಟಾಗುವುದು ಏಕೆ?

_____

_____

_____

3. ಕುಚೇಲನಿಗೆ ಹೆಂಡತಿಯ ಸಲಹೆಯು ಏಕೆ ಹಿತವೆನಿಸಲಿಲ್ಲ?

_____

_____

---

4. ಮೂಳೆ ಮುರಿದಾಗ ಯಾವ ರೀತಿ ಪ್ರಥಮ ಚಿಕಿತ್ಸೆಯನ್ನು ಮಾಡಬೇಕು ?

(ಇ) ಈ ಪ್ರಶ್ನೆಗಳಿಗೆ ಮೂರು – ನಾಲ್ಕು ವಾಕ್ಯದಲ್ಲಿಉತ್ತರಿಸಿ :– **(3 x 4 = 12)**

1. ಮರ ಮತ್ತು ನೀರಿನ ಗುಣವೇನು ?

---

2. ಶಿಕ್ಷಕರ ದಿನಾಚರಣೆಯ ಮಹತ್ವವೇನು ?

---

3. ಕಾಡು ಕಲ್ಪವೃಕ್ಷವಾಗಲು ಕಾರಣವೇನು ? ಮಕ್ಕಳು ಯಾವ ಸತ್ಯವನ್ನು ಅರಿತು ನಡೆಯಬೇಕಾಗಿದೆ ?

---

4. ತಿಮ್ಮಕ್ಕ ಗಿಡಗಳನ್ನು ಪೋಷಿಸಿದ್ದು ಹೇಗೆ ?

(ಈ) ಈ ಮಾತನ್ನು ಯಾರು–ಯಾರಿಗೆ ಮತ್ತು ಯಾವಾಗ ಹೇಳಿದರು ? (3 x 2 = 6)

1. "ಹೆದರಬೇಡ ನಾವೀಗ ನಿನ್ನ ಸ್ನೇಹಿತರು "

---

2. "ಸಹಜ ಉಸಿರಾಟ ಬರುವವರೆಗೆ ಹೀಗೆ ಮಾಡುತ್ತಿರಬೇಕು"

(ಉ) ಈ ಪ್ರಶ್ನೆಗಳಿಗೆ ನಾಲ್ಕು –ಐದು ವಾಕ್ಯದಲ್ಲಿ ಉತ್ತರಿಸಿ :– (ಒಂದಕ್ಕೆ ಮಾತ್ರ) (5)

1. ಕೃಷ್ಣನನ್ನು ಕುಚೇಲನು ಧನ್ಯತಾಭಾವದಿಂದ ಸ್ಮರಿಸಲು ಕಾರಣವೇನು ?

ಅಥವಾ

2. ವಸ್ತು , ಹಣ ಸಂಗ್ರಹಣೆ ಹಾಗೂ ಅನ್ನದ ಬಗ್ಗೆ ಕವಿಯ ಅಭಿಪ್ರಾಯವೇನು ?

ಉಪಪಠ್ಯ

V. ಈ ಪ್ರಶ್ನೆಗಳಿಗೆ ನಾಲ್ಕು –ಐದು ವಾಕ್ಯದಲ್ಲಿ ಉತ್ತರಿಸಿ :– (ಒಂದಕ್ಕೆ ಮಾತ್ರ) (5)

1. ನಾರದ ಮುನಿಯ ಯಾವ ಮಾತುಗಳು ಬೇಡನ ಮನಸ್ಸಿನ ಮೇಲೆ ಪರಿಣಾಮ ಬೀರಿದವು ?

ಅಥವಾ

2. ಕೃಷ್ಣನು ಕಾಳಿಯಾನ ಸೊಕ್ಕನ್ನು ಅಡಗಿಸಿದ ಬಗೆಯನ್ನು ವಿವರಿಸಿ.

SINDHI HIGH SCHOOL

SUMMATIVE ASSESSMENT - II (2015-16)

SUBJECT:- L2 HINDI

NAME _____ MARKS:- 90

CLASS – V SEC:____ ROLL NO _____ TIME:- 2 ½ hrs

DATE _____ NO. OF SIDES:- 09

****

(खण्ड–क)

(20)

I. निम्नलिखित अपठित गद्यांश के आधार पर नीचे दिए प्रश्नों के सही विकल्प चुनकर लिखिए।
(5)

कारलाइल एक राजकुमार था । वह संसार त्यागी हो गया था । वह कहता था कि जो जी (मन) से हँसता है, वह कभी बुरा नहीं होता । दिल से हँसो , तुम्हें अच्छा लगेगा । अपने मित्र को हँसाओ, वह अधिक प्रसन्न होगा। शत्रु को हँसाओ, वह तुम से कम घृणा करेगा । अनजान को हँसाओ, वह तुम भरोसा करेगा । उदास को हँसाओ, उसका दुख घटेगा । निराश को हँसाओ, । उसकी आशा बढ़ेगी । एक बूढ़े को हँसाओ, वह अपने को जवान समझने लगेगा । एक बालक को हँसाओ, उसके स्वास्थ्य में वृद्धि होगी । वह प्रसन्न और प्यारा बालक बनेगा । पर हमारे जीवन का उद्देश्य केवल हँसी ही नहीं है , हमको बहुत काम करने हैं। तथापि उन कामों में ,और कष्टो में और चिंताओं में एक सुंदर आंतरिक हँसी , बड़ी प्यारी वस्तु भगवान ने दी है ।

१. संसार त्यागी से क्या आशय है ?

(क) मृत (ख) संयासी (ग) जंगली (घ) वनवासी

२. कौन बुरा नहीं हो सकता ?

(क) भला आदमी (ख) संत महात्मा

(ग) हँसने वाला (घ) दिल से हँसने वाला मनुष्य

३. हँसी मन में कौन सा भाव जगाती है ?

(क) उपहास (ख) मनोरंजन (ग) प्रसन्नता (घ) उदासी

४. हँसी से बूढ़े व्यक्ति पर क्या प्रभाव होता है ?

(क) वह दुखी हो जाता है (ख) वह थक जाता है

(ग) वहे स्वस्थ्य हो जाता है (घ) वह जवान हो जाता है

५. हँसी किसकी देन है ?

(क) परिस्थितियों की (ख) चुटकुलों की

(ग) भगवान की (घ) मनुष्य की

II. निम्नलिखित पद्यांश को पढिए और सही विकल्प पर सही का चिह्न लगाएँ ।

बहुत दिनों से सोच रहा था, थोड़ी धरती पाऊँ

उस धरती में बाग– बगीचा, जो हो सके लगाऊँ ।

खिले फूल– फल , चिडियाँ बोलें , प्यारी खुशबू डोले

ताज़ी हवा जलाशय में अपना हर अंग भिगो ले।

बच्चे और पेड़ दुनिया को हरा –भरा रखते हैं ।

नहीं समझते जो , वे दुष्कर्मो का फल चखते है ।

आज सभ्यता वहशी बन ,पेड़ो को काट रही है,

ज़हर फ़ेफड़ों में भर, इनसानों को बाँट रही है ।

१. कवि बहुत दिनों से थोड़ी धरती को पाना चाहता था क्योंकि उसे

(क) धरती से प्रेम है (ख) प्रकृति से प्रम है

(ग) चिड़ियों से प्रेम है (घ) पशु–पक्षियों से प्रेम है

२. काव्यांश के अनुसार दुनिया को हरा भरा रखते हैं–

(क) बच्चे–बूढ़े (ख) पेड़–पक्षी

(ग) हवा–जलाशय (घ) पेड़–बच्चे

३. मानव के दुष्कर्म (बुरे कर्म) क्या हैं ?

(क) फूलों–फलों को तोड़ना (ख) वहशी बनना

(ग) इनसानों को बाँटना (घ) पेड़ों को काटना

४. फ़ेफड़ों मे ज़हर भरता है–

(क) शुद्ध वायु न होने के कारण

(ख) बाग–बगीचे अधिक होने के कारण

(ग) अधिक लोगों द्वारा साँस लेने के कारण

(घ) धरती कम होने के कारण

५. पेड़ शब्द का समानार्थी शब्द है–

(क) विटप (ख) विहग (ग) विषय (घ) जंगल

III. दिए गए पदयांश के आधार पर प्रश्नों के उत्तर लिखिए–

एक मनुष्य अंत में आया । पकड़े हुए सिंह को लाया ॥

मनुज सिंह की देख लड़ाई । की मैंने इस भाँति बड़ाई ॥

किससे साहसी जन डरता है । नर नाहर को वश करता है ॥

मेरा एक मित्र तब बोला ।भाई तू भी बस भोला ॥

यह सिंही का जना हुआ है । किंतु स्यार ये बना हुआ है ॥

यह पिंजरे में बंद रहा है । नहीं कभी स्वछंद रहा है ॥

छोटे से यह पकड़ा आया । मार–मारकर गया सिखाया ॥

अपने को भी भूल गया है । आती इस पर मुझे दया है ॥

क. एक मनुष्य क्या ले कर लाया ?

ख. शेर स्वछंद क्यों नहीं रहा ?

ग. कवि ने मनुज की प्रशंसा क्यों की ?

घ. प्रस्तुत पद्यांश के कवि का नाम बताएँ?

ड. 'नर' और 'नाहर' का पर्यायवाची शब्द क्या है ?

IV. निम्नलिखित पठित गद्यांश के आधार पर नीचे दिए प्रश्नों के उत्तर लिखिए । (5)

संत आगस्टीन के पास एक धार्मिक पुस्तक थी ,जिसे वे शाम के समय पढ़ना शुरू कर देते थे । और जब वे एक खास वाक्य पर आ जाते थे तो दौड़कर गिरजे का घंटा बजा देते थे । इस तरह किताब से घड़ी का काम लिया जाता था ।

यूनान में कहीं एक ऊँचा खंभा था । लोगों का इस बात पर ध्यान गया कि दोपहर के समय गया कि दोपहर के समय उस खंभे की परछाईं सबसे कम लंबी होती है और सुबह –शाम को अधिक लंबी । बस, उन्होनें चार कदम पाँच कदम चल–चलकर समय को लंबाई से नाप लिया ।

साधु लोग अपने साथ एक छड़ी रखते थे, जिसके नीचे वाले सिरे पर एक सुई लगी होती थी । इस सुई की परछाईं डंडे पर पड़ती , जिस पर कुछ– कुछ दूरी पर घंटों के निशान लगे होते , इसे सूर्य–घड़ी कहते थे ।

इसके बाद जल –घड़ी का अविष्कार हुआ। बाद में पानी का स्थान रेत ने ले लिया ।भारत में जीवित घड़ी अधिक प्रचलित रही है –जैसे मुरगे की बाँग । । यूरोपीय देशों में अग्नि–घड़ी अधिक प्रचलित थी ,जैसे दीया जलाना ,मोमबत्ती जलाना । आगे चलकर बिग टाम और बिग बेन जैसे वैज्ञानिकों ने यांत्रिक घड़ियाँ बनाई।

१. संत आगस्टिन गिरजे का घंटा कब बजाते थे ?

---

२. सूर्य घड़ी किस प्रकार कार्य किया करती थी ?

---

३. यांत्रिक घड़ियाँ बनाने वाले दो वैज्ञानिकों के नाम बताओ ।

---

४. यूनान के लोग समय की लंबाई को कैसे नापते थे ?

---

५. 'एक मिनट" ` के खेल में किस प्रकार की घड़ी का प्रयोग होता है ?

_____

_____

_____

खंड ख

(30)

V क) दिए गए शब्दों का अर्थ लिखिए :–

(2)

१) अनुरोध _____ २) वितरण _____

३) आरोप _____ ४) समीप _____

ख) विलोम शब्द लिखिए

(2)

१) सम्मान x _____ २) प्रस्थान x _____

३) मज़बूत x _____ ४) प्रत्यक्ष x _____

ग) वचन बदलकर लिखिए :–

(2)

१) रुपया _____ २) छुटटी _____

३) लड़का _____ ४) पेड़ा _____

घ) मुहावरों के अर्थ लिखिए :–

(2)

१) खुन सवार होना _____

२) जले पर नमक छिड़कना _____

३) ठंड़ी साँस लेना _____

४) कमर कसना _____

ङ) लिंग बदल कर वाक्य दोबारा लिखिए :–

(2)

१. मास्टर् जी ने लड़को को बुलाया ।

_____

२. ससुर जी ने बहु को केले खाने को दिए ।

_____

VI. क) जो समानार्थक शब्द <u>नहीं है</u> उस पर गोला लगाइए :–

(2)

१) पेड़ =	वृक्ष	तरू	शाखा
२) अम्मा =	माता	जननी	दादी
३) हृदय =	मन	कोमल	उर
४) आँख =	नेत्र	तारा	लोचन

ख) दिए गए शब्दों से दो–दो नए शब्द बनाए :–

(2)

१. स्व – स्वतंत्र् _____ _____

२. राष्ट्र् – राष्ट्रपति _____ _____

ग) दिए वाक्यों में शब्दों का क्रम सही करते हुए वाक्य को शुद्ध कीजिए ।

(2)

१. उन्हें से नौकरी अजय बाबू निकाल हैं देते ।

_____

२. रामू की कबरी को ही देखते बहू हो गई गायब ।

_____

घ) निर्देशानुसार "शाली " और "आहट "प्रत्यय जोड़कर शब्द बनाइए ।२

१. शाली - _____ २. आहट – _____

ङ) वाक्य बनाओ :–

(2) १) बरबाद =

_____

_____

२) चिंता =

_____

_____

VII क) उपसर्ग और मूल शब्द अलग करके लिखिए :–

(2)

१. प्रबंध = _____ + _____

२. असावधान = _____ + _____

ख) निम्नलिखित वाक्यों में क्रिया का काल बताइए :–

(2)

१. तुम्हें खड़ा रहना होगा । _____

२. घमंडी का सिर नीचा होता है । _____

ग). उचित विकल्प चुनकर रिक्त स्थान भरिए ।

(2)

१. अरविंद _____ हुआ क्योंकि कैलाश खेलने नही आया । (हैरान \ परेशान)

२. राज बातें करने का _____ हो गया (आदी\आदि)

घ) दिए गए शब्दों का वर्ण–विच्छेद कीजिए ।

(2)

१. नुकसानदायक –

_____

२. आशीर्वाद –

_____

ङ) दिए गए शब्दों का सही मेल कीजिए ।

(2)

१. प्रतियोगिता	दूध	
२. बिल्ली	पौधा	
३. दही	दौड़	
४. बीज़	भल्ला	

खंड – ग

(30)

VIII. निम्नलिखित प्रश्नों के उत्तर एक या दो वाक्यों में लिखिए ।

(10)

१. जगन्नाथ जी का मंदिर कहाँ स्थित है ?

---

२. अजय बाबू कौन थे ?

---

३. पंडित जी को कौन बुलाकर लाया ?

---

४. एक दिन बिल्लियों ने क्या किया ?

---

५. 'रथ –यात्रा' का उत्सव कितने वर्ष पुराना है ?

---

६. घोड़ा पिटते–पिटते क्या हो जाता है?

---

७. अरविंद ने कैलाश को कौन –सी कहानी सुनाई ?

---

८. संसार में किसका बोलबाला है ?

---

९. बहू के आते ही सास ने क्या किया ?

---

१०. चुन्नू ने क्या किया?

IX. निम्नलिखित वाक्यों को किसने, किससे कहा ?

(5)

१ 'सब सूना–सूना सा लगता है '

---

२. रुपये का लोभ बहू से बढ़कर है क्या ?'''

---

३. "हमें अपनी भूलो से नसीहत लेनी चाहिए "

---

४. 'किसी भी प्रकार की हवा मेरा कुछ भी नही बिगाड़ सकती।"

---

५. 'क्यों रे, क्या कहा ?"

X. निम्नलिखित किन्हीं चार प्रश्नों के उत्तर विस्तार से लिखिए ।
(12)

१. सफलता प्राप्त करने के लिए मनुष्य को क्या करना चाहिए ?

---

2. तेज़ तूफ़ान आने से जामुन के पेड़ की क्या दशा हुई ?

---

3. पंडित जी की खुशी का अंत क्यों हो गया ?

---

4. अजय बाबू ने मास्टर जी को निकाल कर अच्छा किया या नहीं ? तर्क सहित उत्तर लिखिए?

---

5. संगति का महत्त्व बताने के लिए कवि ने किसका उदाहरण दिया है ?

XI. निम्नलिखित दोहे का भाव स्पष्ट करो :–

(3)

1. बिगरी बात बनै नहीं, लाख करौ किन कोय ।
   रहिमन फाटे दूध – को, मथे न माखन होय ॥

खंड – घ

(10)

XII किसी एक विषय पर अनुच्छेद लिखिए :–

(5)

1. प्रिय मित्र
2. खेल और स्वास्थ्य
3. अगर मैं प्रधान मंत्री होता
4. "मन के हारे हार है मन के जीते जीत"

XIII अपनी स्कूल पिकनिक के बारे में बताते हुए मित्र को पत्र लिखें .
(5)

या

अपने बड़े भाई के विवाह में शामिल होने के लिए प्रधानाचार्य को दो दिन का अवकाश पत्र लिखें।

****

SINDHI HIGH SCHOOL
SUMMATIVE ASSESSMENT - II (2015-16)
SUBJECT:- MATHEMATICS

NAME _____ MARKS:- 90

CLASS – V SEC:____ ROLL NO _____ TIME:- 2 ½ hrs

DATE _____ NO. OF SIDES:- 08

****

SECTION - A

(1X4=4)

1. Find the profit or loss , when C.P = Rs. 2220 and S. P = Rs. 1778.

2. Find the difference between 500 m and 428m 50cm

3.

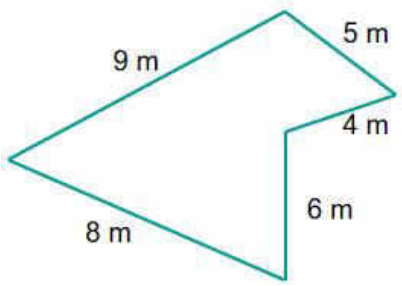

Find the perimeter for the given diagram:

_____

_____

4. Name the triangles according to its sides and angles.
   (i) AB = 7cm , BC = 6cm , CA = 8cm _____
   (ii) $\angle A = 125^0$, $\angle B = 30^0$, C = 25^0 _____

SECTION - B **(2 x 6 = 12)**

1. Convert $9\frac{9}{20}$ into decimal form.

2. A) Find 16 % 0f 50. B) 9 % of Rs. 300

3. Divide and find the quotient : $88 \div 3\frac{1}{7}$

4. Find the volume of a cuboid whose dimensions are
   length = 4.3cm , breadth = 3.5cm and height = 3cm

5. Convert the following :
   (a) 6 kg 325g into g (b) 6350ml into litres

6. Subtract 7 hours 40 minutes from 13 hours 20 minutes.

SECTION – C **(3 x 10 = 30)**

1. A bookfair began on 26th December . It lasted for 18 days . When will be the last day of the fair ?

2 .By what number should 43. 786 to be increased to get 50 ?

3. Draw a pictograph representing the data given below :

Years	2005	2006	2007	2008
Number of cars sold by a company	1000	1500	2000	2500

4. Find the profit or loss incurred by a company when it sold 10 article for Rs, 15,000 which was bought by them at the rate of Rs . 1900 per article.

5. Find the product of $24\frac{1}{5}$ and $7\frac{3}{5}$ and divide it by 11. Give your answer in mixed fractions.

6. Find the cost of fencing a rectangular park of 115m long and 85 m broad at the rate of Rs . 15 per metre?

7. The cost of 1 pen is Rs. 3. 50 .

(i) What will be the cost of 57 such pens ?

(ii) How many pens can be brought for Rs. 70 ?

8. Find the area for the following figures by counting the number of square

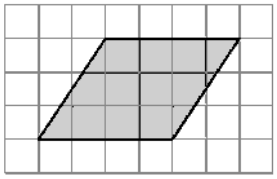

(i)

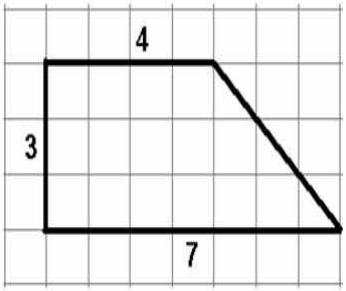

(ii)

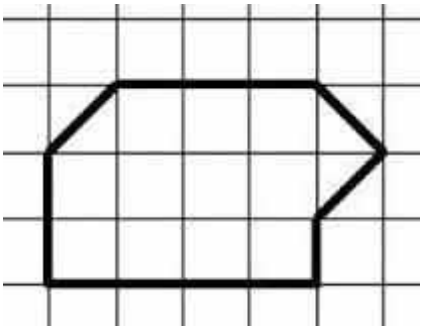

(iii)

(i) Area = _____ (ii) Area = _____

(iii) Area = _____

9. The cost of 120 copies of notebook is Rs . 480. Find the cost of 80 such copies
of notebooks?

10. Find (i) $\frac{1}{4}$ of an hour (ii) $\frac{11}{13}$ of 39 (iii) $\frac{3}{5}$ of 1 km

SECTION –D **(4 x 11 = 44)**

1. One litre of medicine is to be packed in small bottles , each one of them can hold
125ml of medicines. How many such bottles are needed?

2.(a) Ravi read ¾ of a book of 120 pages . How many pages did he read in all ?

(b) Convert 7 m 2dm into cm

3. (a) Arrange the following decimals in descending order :
8.07, 8. 707, 80.7 , 87.7, 80.007, 8.7

(b) Simplify : 113.42 + 37.9 – 18.3

4. The total capacity of a water tank is 3000 litres. If it is filled with 1536 litre 50ml of water. Find the volume of water required to fill the tank?

5.

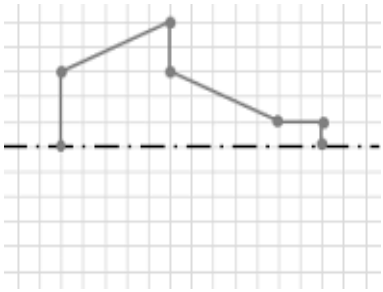

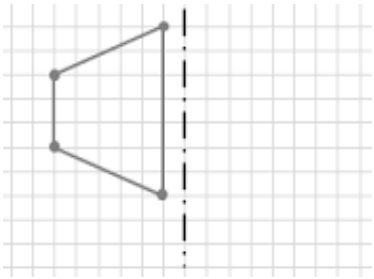

(i) Complete the following diagram in the given grid .

(ii) Sachin drives 210km in 4 hours at a uniform speed. How much does he drive per hour ?

6. A boy takes 1hour 35 minutes to solve a Maths paper and 1hour 45minutes to solve a science paper. How much total time does he takes to solve both Maths and Science Paper?

7. The cost price of a washing machine is Rs . 7500 . He spent Rs. 500 for transportation and sold the same for Rs. 10,000 .Find the gain or loss percent?

8. Convert (i) 8 days into hours (ii) 365 days into week and days

(iii) 30^0C into Faherienheit Scale (iv) 45^0 F into celscius scale.

9.

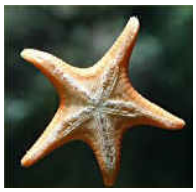

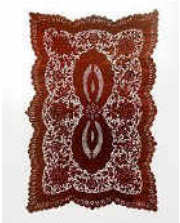

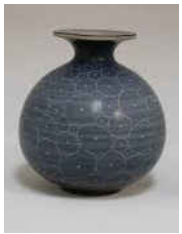

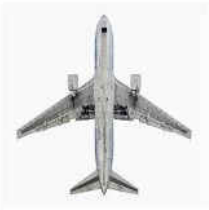

Draw the lines of symmetry in the following figures. Write the number of lines of symmetry in the figures.

10. Andy had Rs . 10000. He used 25% to buy food and 50% to pay the rent. The rest he saved. How much money did he spent for food , rent and how much money did he save ?

11.

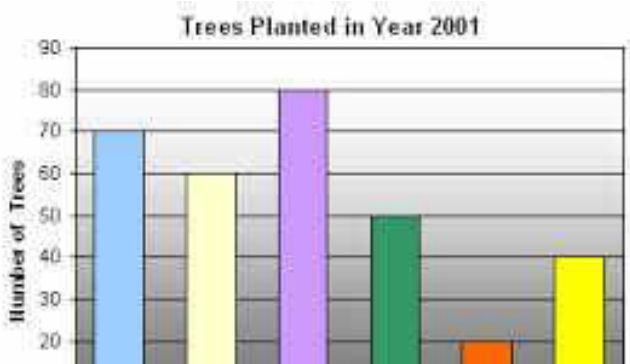

Read the Bar graph and answer the following questions:

(i) What information does this bar graph represents?

_____

(ii) Write the names of all the trees planted according to ascending order.

_____

(iii) How many type of trees were planted more than 50. Name them.

_____

(iv) How many total number of trees planted in all.

_____

****

SINDHI HIGH SCHOOL
SUMMATIVE ASSESSMENT - II (2015-16)
SUBJECT:- SOCIAL SCIENCE

NAME _____ MARKS:- 90

CLASS – V SEC:____ ROLL NO _____ TIME:- 2 ½ hrs

DATE _____ NO. OF SIDES:-6

I. Choose the correct answer: **(8x1=8)**

1. Steppes are found in:
   (a) Afghanistan (b) Bangladesh (c) Pakistan (d) Russia

2. The official religion of Saudi Arabia:
   (a) Islam (b) Buddhism (c) Christianity (d) Hinduism

3. The United Nations was formed in the year:
   (a) 1954 (b) 1945 (c) 1549 (d) 1459

4. Country that followed the Apartheid Policy:
   (a) U S A (b) South America (c) South Africa (d) Denmark

5. Jallianwala Bagh is at:
   (a) Hyderabad (b) Amritsar (c) Ahmedabad (d) Kolkata

6. Love and pride in one's own country is referred to as.
   (a)Criticism (b) Socialism (c) Nationalism (d) Secularism

7. Not to do or buy any of the foreign goods to show protest is _____
   (a) Boycott (b) Strike (c) Bundh (d) Procession

8. The Indian National Army was formed by:
   (a) Maulana Abul Kalam Azad (b) Mohammad Ali
   (c) Liquat Ali (d) Subhash Chandra Bose

II. (a) Anology :- **(3x1=3)**

1. Women : Abaya :: Men: _____.
2. Jedda: _____ :: New York: USA.
3. Savannas : Central Africa :: _____:South Africa.

(b) Trace the events. **(3x1=3)**

(a) 1910 _____.

(c) 1942 _____.

(d) 1914 _____.

(c) Expand the following: **(3x1=3)**

1. ILO _____

2. FAO _____

3. UNESCO_____

III. Explain the terms :- **(5x1=5)**

1. The Charter of the UN

_____

_____

2. Charity

_____

_____

3. Grassland

_____

_____

4. Ranch

_____

_____

5. Veto Power

_____

_____

IV. Answer the following :- **(8x2=16)**

1. Who are Bedouins? What is their occupation?

_____

_____

_____

2. Describe the climate and vegetation of the prairies.

_____

_____

_____

3. What is Sathyagraha? Name the person who used this method to bring

equality in the USA.

_____

_____

_____

4. Give reasons:

(a) The Western part of the prairies are not suitable for agriculture.

_____

_____

(b) Where are the Pampas found?

_____

5. Define:

(a)Sand Dune _____

_____

(b) Oasis:_____

_____

6. What are the functions of the Security Council? List four permanent members.

_____

_____

_____

7. How did the Revolutionaries fight against the British? Name two Revolutionaries.

_____

_____

_____

8. What did Gandhiji rename untouchables as? Why?

_____

_____

_____

V. Answer the following :- **(8x3=24)**

1. Explain in brief about India's contributions to the United Nations. (Any 3)

_____

_____

2. (a)Why was the Indian National Congress formed?

(b) Name a moderate and an extremist.

3. (a) Which social evil practices kept the Indian society backward?

(b) Mention two Social Reformers.

4. (a) Who is the present Secretary General of the UN ?

(b) List any two aims of the UN.

5.(a) How were the blacks treated in USA ?

(b) What is “March on Washington” ?

6. (a) Saudi Arabia is a rich country . How?

(b)What made Saudi Arabia an important pilgrim centre for muslims?

7.(a)Why is the Prairies region called as the "Wheat Basket of the World"?

(b) The population in the prairies region is thin.Give reason

8. (a) Write a short note on the Civil Disobedience movement.

VI. Answer briefly :- **(4x5=20)**

1. (a) Describe the non-cooperation movement.

(b)Why did Gandhiji call off the movement?

_____

_____

_____

_____

_____

_____

2.(a) Why was Bengal partitioned ?

_____

_____

_____

_____

(b)What does 'Swadeshi' mean ? What was the movement about?

_____

_____

_____

_____

3. Identify the following and explain their functions (2 each).

(a) 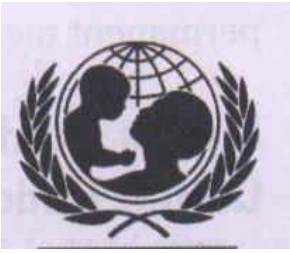

_____

_____

_____

_____

(b) 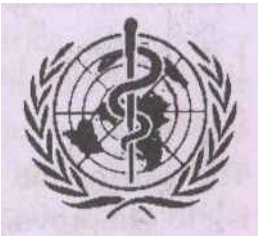

_____

_____

_____

_____

4 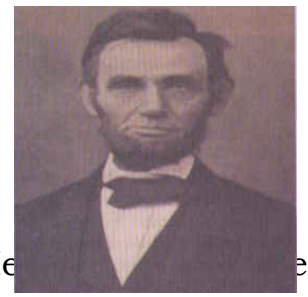

(a) Identify the person:_____ .

(b) Where was he born?_____.

(c) Me ements (Any Three)

_____

_____

_____

_____

_____

VII. Think and Answer :- **(2)**

1. Which Indian personality do you admire regarding the contribution towards the nation? Why?

_____

_____

_____

_____

_____

VIII.

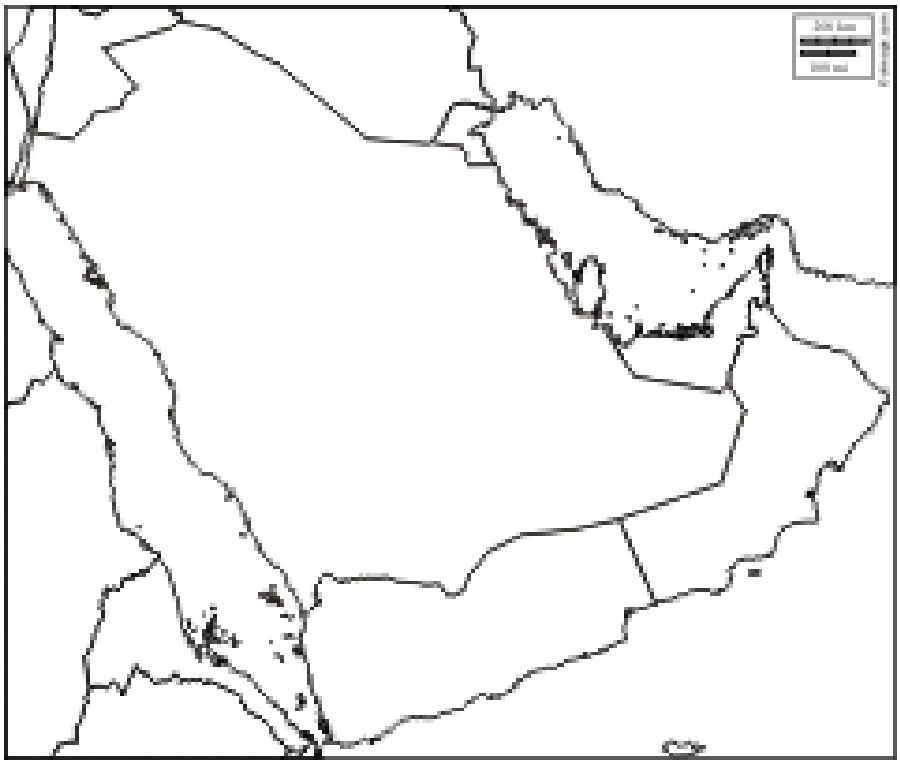

Mark the Following on the map given. **(6)**

1.Red Sea 2.Persian Gulf 3.Riyadh 4.Iraq 5.Oman 6.Jordan

Xeroxed.

SINDHI HIGH SCHOOL BENGALURU
SUMMATIVE ASSESSMENT –2 (2015 – 16)

NAME-_____

CLASS V A, B, C. SUBJECT; SCIENCE. TIME-2 ½ HRS

ROLL NO- ____ NO OF PRINTED SIDES-10 MARKS- 90

DATE- 21.3.2016

SECTION A

Choose the correct option: *1X8=8*

1. The cardiac muscle is present in the _____.

   a. lungs b. stomach c. heart d. brain.

2. It has been found that humans have the biggest cerebrum amongst all animals. This is because humans

   a. think the most b. move the most.
   c. breathe the most d. all of the above.

3. Which of these instruments closely resemble a part in our ear?

   a. Tabla b. Jal tarang c. Veena d. Flute.

4. Which is the sense organ that detects spice?

   a. Tongue b. Ear c. Skin d. Nose.

5. Which of these would prevent an electric shock?

   i. Bare feet *ii. Rubber soled shoes*
   iii. Canvas shoes *iv. Plastic sandals*

   a. I and iii b. ii and iv c. i and ii d. iii and iv

6. When a scale is used to open the lid of a tin, it becomes a

   a. First class lever b. Second class lever
   c. Third class lever d. Can opener.

7.

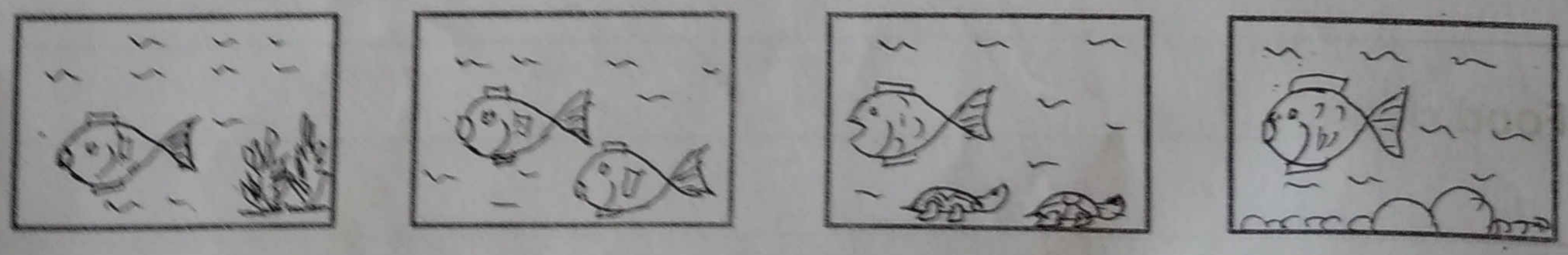

In which of these pictures will the fish survive?

a b c d

8. . On which of these days will a lunar eclipse take place?

   a. Poornima b. Ekadashi c. Amavasya d. Dwadashi.

SECTION B

One mark questions.

I. Analogy: 1x4=4

a. Digestive system: stomach:: excretory system : _____.

b. Blood vessels: carry the blood:: _____ : carry the messages from the brain.

c. Sewage: water pollution:: Garbage : _____.

d. _____: aftershock :: cyclone : tidal waves.

II. Fill in the blanks: 1x4=4

a. When the volume of a substance increases, it's _____ also increases.

b. Use of _____ energy does not produce any pollution.

c. When there is very little rainfall in an area over a long period of time it is called _____.

d. A person weighing 42 kgs on earth will be _____ kgs on the moon.

III. Give 2 examples for the following: 1x4=4

a. Renewable resources: _____

b. Natural calamities: _____

c. Artificial satellites: _____

d. Nonliving things on which living things depend on:

_____

IV. Define the following: 1x5=5

a. Upthrust: _____

_____

_____

b. Food chain: _____

_____

_____

c. Ecology: _____

_____

_____

d. First aid: _____

_____

_____

e. Volume: _____

_____

_____

V. Give reasons for the following: 1x5=5

a. Our backbone is flexible enough to allow us to bend and twist.

_____

_____

_____

b. Water is not used to put out petrol fires.

_____

_____

_____

c. Winding roads are built on ghat roads.

_____

_____

_____

d. We see only one side of the moon.

_____

_____

_____

e. Living near airports can be harmful to the ears.

_____

_____

_____

2 mark questions.

I. Write what happens when the following happen and explain why: 2x3=6

a. A iron piece and wooden piece, both of the same weight, are put in water._____

b. The lunar eclipse occurs.

c. In the following food chain, Grass ----------> Deer ----------> Tiger.

Poachers killed all the tigers. 1/66

II. Write two differences between: 2x3=6

a. Cardiac muscles and Biceps muscles.

b. 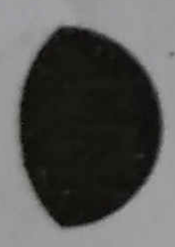 and 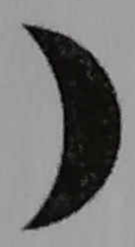

c. 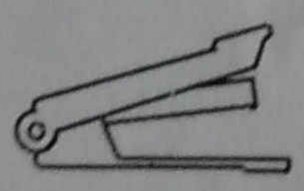 and 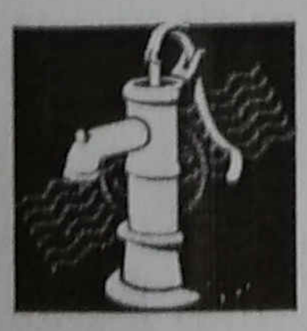

III. Write short notes on: 2x3=6

a. Global warming.

b. Treatment for nose bleed.

c. Reflex action with an example.

IV. Answer the following: 2x6=12

a.

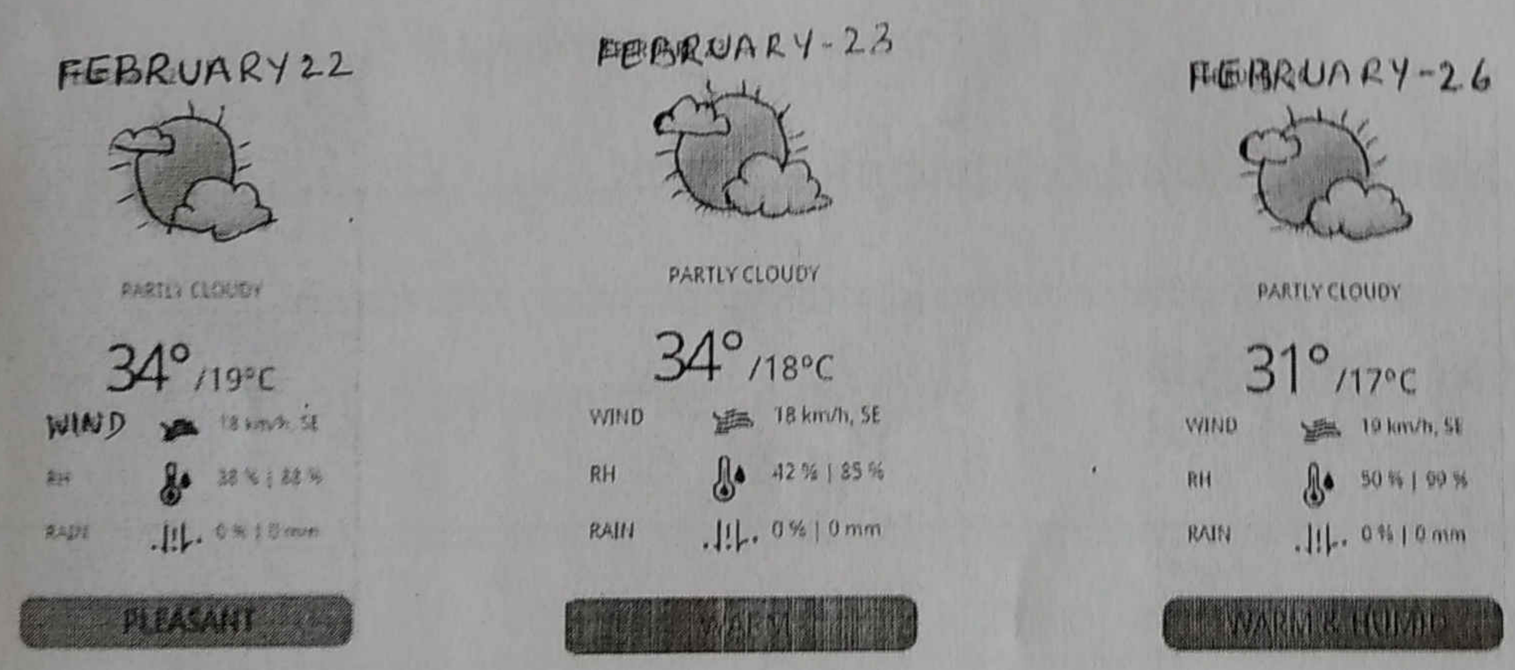

Answer the questions based on the following weather report.

A RH- Relative humidity.

i. On which day is the maximum temperature the least?

ii. On which day is it going to be more humid?

iii. What is the minimum temperature on the 26th?

iv. What is the report on the rain on 22nd?

b. Draw a neat labeled diagram of the human brain.

c. Write the functions of the following parts of the human eye:

i. pupil _____

_____

ii. lens _____

_____

iii. retina _____

_____

iv optic nerve _____

_____

d. 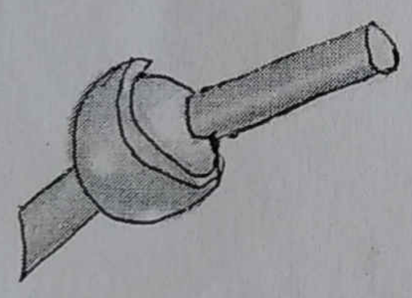

i. Name the joint represented here.

_____

ii. Where is it located in our body?

_____

iii. Name the bones involved in this joint.

_____

iv. What kind of movement does this joint allow?

_____

e. What would happen if there were no decomposers in the environment?

_____

_____

_____

f. Choose the correct option from the brackets and complete the table.

(Laika, Neil Armstrong, Kalpana Chawla, Micheal Collins.)

_____	First Indian woman to go to space.
_____	The person who remained in Apollo II.
_____	First man to land on moon.
_____	First animal to go to space.

3 mark questions.

I. Answer the following. 3x6=18

a.

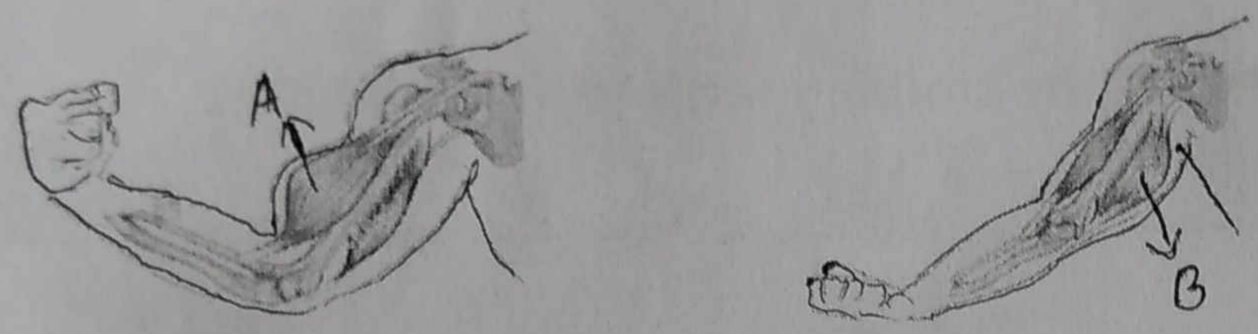

pic 1 pic 2

i. What are A and B?

_____

_____

ii. What is happening in picture 1?

_____

_____

iii. What is happening in picture 2?

_____

_____

b. Which part of the brain gives the command in the following cases?

i. Ram wanted to pick the glass from the table to clean it before using.

_____

ii. Rohit is learning to cycle.

_____

iii. Anagha's heart started to beat fast as they started announcing the result the competition.

c. i. What are fire extinguishers?

ii. What is the principle on which they work?

iii. What is the gas contained in them?

d. 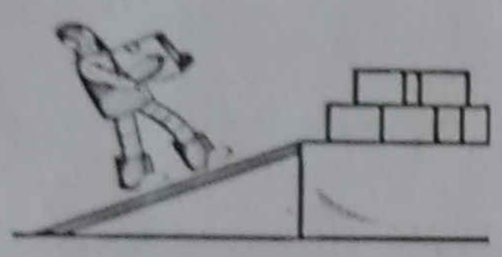

i. Identify the simple machine in this picture.

ii. Define it.

iii.

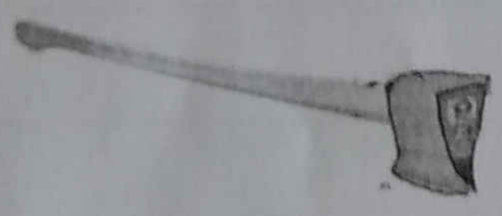

How is this picture related to the first picture?

e. Write in detail about 3 factors that do not favor life on the moon.

f. How are animals dependent on plants?

4 mark questions

4x3=12

a.

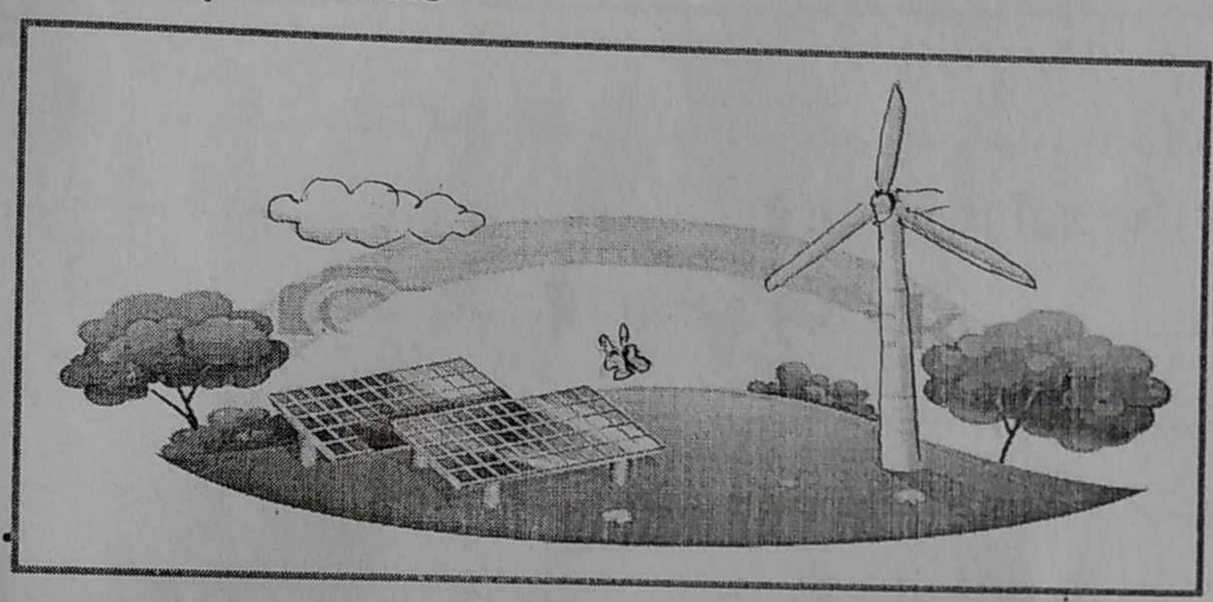

i. What do you learn from the above picture?

ii. As a student how can you contribute to saving petrol?

b. Study the following pictures and write a note on what you understand from it.

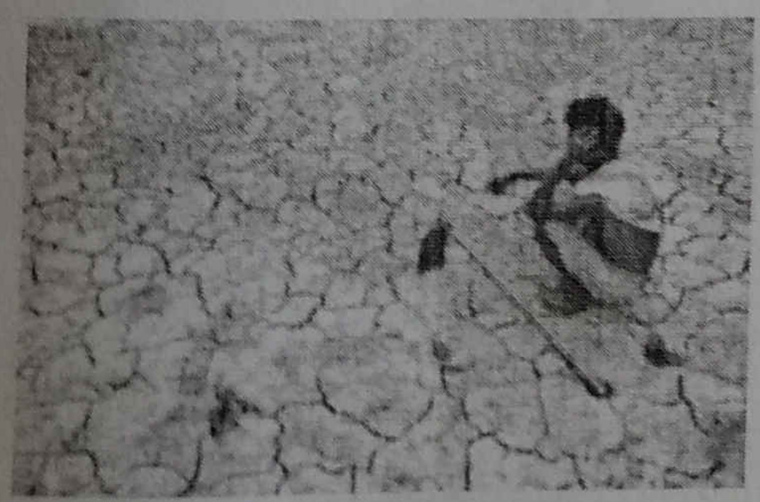

pic i

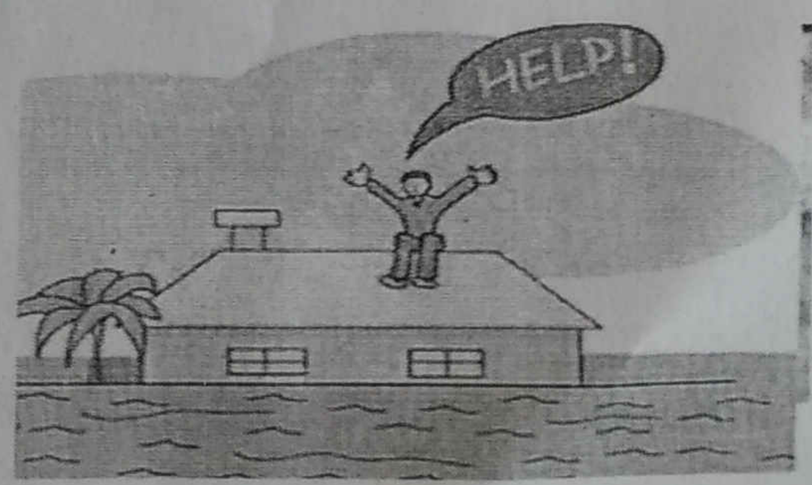

pic ii

i. _____

_____

_____

_____

_____

_____

_____

ii. _____

_____

_____

_____

_____

_____

c. i. Draw a labeled diagram of the solar eclipse.

ii.

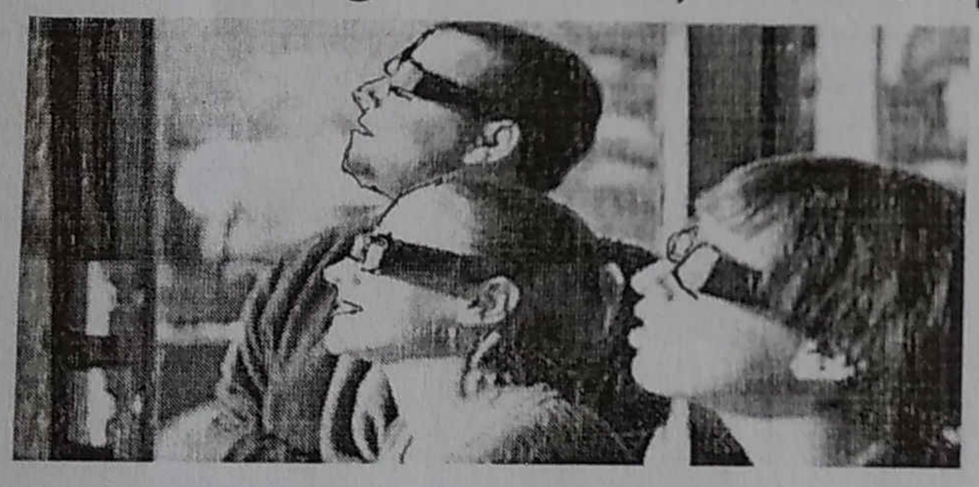

In the picture given below, which eclipse are they watching?

_____

iii. Why are they using the glasses?

_____

_____

_____

D.P 1/3 AK 26/2