SINDHI HIGH SCHOOL
SUMMATIVE ASSESSMENT – II (2015 – 16)
SUBJECT:-L2 HINDI

CLASS : VII **MARKS:- 90**
DATE:- **TIME:- 3 hrs**
NO. OF SIDES:- 06

==========

(खण्ड–क)

I. नीचे लिखे गद्यांश को पढ़कर दिए गए विकल्पों में से सही उत्तर चुनिए । **(5)**

आज के युग में जहाँ जाएँ, जिधर जाएँ, जहाँ रहें, जैसे रहें, इन विज्ञापनों की लपेट से बच नहीं सकते। घर में बंद होकर बैठ जाएँ तो विज्ञापन रोशनदानों के रास्ते हवा में तैरते आते हैं–'क्या आज आपने दाँत साफ़ किए हैं? याद रखिए दाँतों को रोगों से बचाने के लिए कैल्शियम वाला टूथपेस्ट एक साधन है....।' घर से निकलें, तो हर दोराहे, चौराहे और सड़क के खंभे पर विज्ञापन । अखबार उठाएँ, विज्ञापन । बस में बैठें, विज्ञापन–' क्या आपका दिल कमज़ोर है? क्या आपके सिर के बाल झड़ रहे हैं? क्या आपके घर में झगड़ा होता है? विज्ञापन कला जिस तेज़ी से उन्नति कर रही है, उससे मुझे भविष्य के लिए और भी अंदेशा है। लगता है, ऐसा युग आने वाला है जब शिक्षा, विज्ञान, संस्कृति और् साहित्य, इनका केवल विज्ञापन कला के लिए ही उपयोग रह जाएगा । वैसे तो आज भी इस कला के लिए इनका खासा उपयोग होता है । आने वाले युग में यह कला दो कदम और आगे बढ़ जाएगी ।

१. आज के युग में किससे नहीं बचा जा सकता ?
(क) जानवरों के प्रकोप से (ख) विज्ञापनों की लपेट से
(ग) अखबार के समाचारों से (घ) दाँतों को रोगों से

२. विज्ञापन कहाँ–कहाँ दिए जाते हैं ?
(क) अखबार में (ख) सड़क के खंभे पर
(ग) टेलीविज़न पर (घ) उपर्युक्त सभी जगह

३. गद्यांश में किस टूथपेस्ट का विज्ञापन दिया गया है ?
(क) क्लोरोफिल वाले टूथपेस्ट का (ख) पायरिया वाले टूथपेस्ट का
(ग) कैल्शियम वाले टूथपेस्ट का (घ) श्वेत टूथपेस्ट का

४. विज्ञापन देने वाले जीवन के किस क्षेत्र से संबंधित विज्ञापन देते हैं?
(क) सिर्फ़ विज्ञान के क्षेत्र से (ख) सिर्फ़ स्वास्थ्य के क्षेत्र से
(ग) सिर्फ़ व्यापार के क्षेत्र से (घ) जीवन के सभी क्षेत्रों से

५. दिए गए गद्यांश का शीर्षक हो सकता है–
(क) विज्ञान और विज्ञापन (ख) विज्ञापन ; एक अनुचित कदम
(ग) विज्ञापनों की होड़ (घ) जीवन में विज्ञापन का महत्त्व

2. नीचे लिखे गद्यांश को पढ़कर दिए गए विकल्पों में से सही उत्तर चुनिए । **(5)**

मीलों दूर तक फैले समुद्र के बीचों–बीच कहीं–कहीं प्रकाश स्तंभ बने होते हैं, जो समुद्र में छिपी हुई चट्टानों से जहाज़ों को सावधान करने के लिए बनाए जाते हैं। ऐसे ही एक प्रकाश स्तंभ पर एक चौदह वर्षीय बच्ची अपनी माँ के साथ बैठी थी । इस प्रकाश स्तंभ का कर्मचारी उस बालिका का पिता था । वह किसी कार्य से नगर में गया था । इस बालिका का नाम ग्रेस था । यह प्रकाश स्तंभ लंदन से थोड़ी दूरी पर था । उस रात बहुत भयंकर आँधी आई । सवेरे ग्रेस ने दूरबीन से देखा कि दूर एक जहाज़ डूब रहा है। वह वीर बालिका उसी क्षण अपनी नाव लेकर समुद्र में उतर पड़ी । समुद्र में अभी भी लहरें बहुत ऊँची उछल रहीं थीं किंतु बालिका के मन में यही लगन थी कि यात्रियों को बचाना है। जहाज़ के पास पहुँचने पर उसने देखा कि जहाज़ तो डूब चुका है, परंतु लकड़ी के तख्ते पर चौदह यात्री चिपके हैं। ग्रेस

ने एक–एक करके सभी यात्रियों को बचा लिया। ऐसा करते–करते ग्रेस बहुत थक गई थी। प्रकाश स्तंभ पर पहुँचकर नाव से उतरते ही वह अपनी माता की गोद में जा गिरी।

१. प्रस्तुत कहानी में वर्णित प्रकाश स्तंभ कहाँ बने हुए हैं ?
(क) समुद्र (ख) सड़क (ग) पहाड़ (घ) वन

२. डूबे हुए जहाज़ के पास कितने यात्री लकड़ी के तख्ते से चिपके हुए थे?
(क) दस (ख) बारह (ग) तेरह (घ) चौदह

३. ग्रेस के पिता क्या करते थे ?
(क) बैंक कर्मचारी थे (ख) प्रकाश–स्तंभ के कर्मचारी थे
(ग) रेल इंजन के ड्राइवर थे (घ) जहाज़ के कर्मचारी थे

४. ग्रेस को दूरबीन से क्या दिखाई दिया ?
(क) आता हुआ जहाज़ (ख) विध्वंसक तूफ़ान
(ग) डूबता हुआ जहाज़ (घ) डूबती हुई नाव

५. जिस रात आँधी आई उस रात ग्रेस के पिता कहाँ गए हुए थे ?
(क) लंदन (ख) न्यूयार्क (ग) बोस्टन (घ) बर्लिन

3. नीचे लिखे पद्यांश को पढ़कर दिए गए विकल्पों में से सही उत्तर चुनिए। (5)

करो मित्र की मदद हमेशा,
तन मन धन से खुश होकर।
उसको जो भी काम पड़े तुम,
करो उसे पूरा, हँसकर।
खाना हो जब पास तुम्हारे,
उसे खिलाकर तुम खाओ।
फल मेवा हो या कि मिठाई,
आपस में मिलकर खाओ।
बोझ उठाता हो जब साथी,
तुम भी उसकी मदद करो।
पड़ जाए बीमार अगर वह,
सेवा उसकी सदा करो।
साथी भी हर एक काम में,
हँसकर हाथ बँटाएगा।
काम पड़ेगा कभी तुम्हें तो,
पूरा कर दिखलाएगा

१. मित्र की मदद किस प्रकार करनी चाहिए ?
(क) तन–मन से (ख) धन से (ग) खुशी से (घ) उपर्युक्त सभी

२. इस कविता के अनुसार स्वयं खाने से पहले किसे खिलाना चाहिए ?
(क) मित्र को (ख) माता को (ग) पिता को (घ) बहन को

३. मित्र जब बोझ उठाता हो तब क्या करना चाहिए ?

(क) उसे दूसरा काम करने की सलाह देनी चाहिए

(ख) उसे खेल–कूद में साथ रख लेना चाहिए

(ग) उसकी बोझ उठाने में मदद करनी चाहिए

(घ) उस पर हँसना चाहिए

४. मित्र बीमार पड़ जाए तब क्या करना चाहिए ?

(क) उससे दूर हो जाना चाहिए (ख) उसकी सेवा करनी चाहिए

(ग) उससे दोस्ती तोड़ देनी चाहिए (घ) अस्वस्थ रहने तक उससे दूर रहना चाहिए

५ मित्र की मदद करने का क्या फल मिलता हैं ?

(क) मित्र हरेक काम में हाथ बँटाएगा

(ख) कोई भी काम पड़ने पर मित्र पूरा कर दिखलाएगा

(ग) मित्र खुशी–खुशी मदद करेगा

(घ) उपर्युक्त सभी

4. नीचे लिखे पद्यांश को पढ़कर दिए गए विकल्पों में से सही उत्तर चुनिए। (5)

आसमान पर चढ़ी पतंग, बात–बात में लड़ी पतंग ।
तरह–तरह के आकारों की, छोटी, मँझली, बड़ी पतंग ।
रंग–रंगीली, छैल–छबीली, लगती है फुलझड़ी पतंग ।
कुछ छोटी कुछ बड़ी पतंग , हलकी फुलकी बड़ी दबंग ।
हवा, डोर, माँझे के बल पर, तनकर ऊपर खडी पतंग ।
करती हुई हवा से होड़, नभ को छूने चली पतंग ।
चरखी के संग चक्कर खाती, भरती है चौकड़ी पतंग ।
तेज़ हवा में चिक–चिक करती, हो जाती चिड़चिड़ी पतंग ।
कभी शांत हो जाती ऐसे, जैसे नभ में जड़ी पतंग ।
कभी उलझ जाती बच्चे सी, मानो ज़िद पर अड़ी पतंग ।
पेच–पेच के दाँव–पेच में, दिखलाती हेकड़ी पतंग ।
'वो काटा', 'लूटो तुम उसको', शोर–शोर में हो गई जंग ।
मारा–मारी और लूट में, करवाती गड़बड़ी पतंग ।
हवा चली तो बढ़ी पतंग, हवा बंद गिर पड़ी पतंग,

१. किसके बल पर पतंग तनकर ऊपर खडी होती है ?

(क) हवा (ख) डोर (ग) माँझा (घ) उपर्युक्त सभी

२. तेज़ हवा में पतंग कैसी हो जाती है ?

(क) खिली सी (ख) चिड़चिड़ी सी (ग) शांत (घ) प्रसन्न

३. पतंग शांत होती है तो आसमान में कैसी दिखती है ?

(क) खड़ी सी (ख) मीठी सी (ग) जड़ी सी (घ) सड़ी सी

४. बच्चे सी ज़िद पर पतंग कब अड़ जाती है ?

(क) जब उलझ जाती है (ख) जब हवा शांत रहती है

(ग) जब कट जाती है (घ) जब फट जाती है

५ पतंग कब गिर जाती है ?

(क) कट जाने पर (ख) माँझा नहीं रहने पर

(ग) हवा बंद होने पर (घ) ऊपर उठने पर

खण्ड–ख

५ **क.संधि कीजिए–** १.पद् + हति २ .निर + रस **(1)**

ख.संधि विच्छेद कीजिए– वागीश **(1)**

ग. दिए गए उपसर्ग जोड़कर एक–एक शब्द बनाइए– १.बे २. पुरा **(1)**

घ. शब्दों से प्रत्यय अलग कीजिए– १ मधुरता २. सुखी **(1)**

६ **क. दिए गए प्रत्यय जोड़कर एक–एक शब्द बनाइए–** १. ईय २. मान **(1)**

ख. शब्दों से उपसर्ग अलग कीजिए– १.अधपका २. चिरपरिचित **(1)**

ग. निम्नलिखित शब्द के दो पर्यायवाची लिखिए– १. साँप **(1)**

घ. दिए गए एकार्थक शब्दों का अर्थ भेद द्वारा अंतर स्पष्ट कीजिए– पत्नी स्त्री **(1)**

७ **क 'दल' शब्द के दो अनेकार्थी शब्द लिखिए ।** **(1)**

ख. अनेक शब्दों के लिए एक–एक शब्द लिखिए– **(1)**

१ आकाश को चूमने वाला २ जिसका आचरण अच्छा हो

ग. दिए गए शब्दों के भिन्नार्थक रुप लिखिए– पका पक्का **(1)**

घ. विलोम शब्द लिखिए– १. उत्थान २ विरोध **(1)**

८ **क.रेखांकित शब्द का लिंग बदल कर वाक्य दुबारा लिखिए–** **(1)**

<u>शेर</u> <u>बैल</u> को पकड़ने के लिए भाग रहा है ।

ख.वचन बदल कर लिखिए – १. गुरु २.वधू **(1)**

ग. रेखांकित शब्दों के कारक भेद लिखिए– **(1)**

१. गाय <u>को</u> रोटी दो । २. <u>हे</u> अर्जुन! आत्मा अजर–अमर है

घ. रेखांकित शब्दों के विशेषण भेद लिखिए– **(1)**

१. <u>एक किलो</u> चावल दे दो। २. <u>यह</u> लड़का कल नहीं आया था।

ङ वाक्यों से क्रिया छाँटिए तथा भेद का नाम लिखिए - **(1)**

१ राम ने खाना खाया । २. आदमी खड़ा है ।

९ **.चेहरे पर हवाइयाँ उड़ना–मुहावरे का वाक्य प्रयोग कीजिए ।** **(1)**

ख.सही मुहावरे द्वारा वाक्य पूरा कीजिए । आजकल के नेता तो---------- । **(1)**

ग.अशुद्ध वाक्य को शुद्ध करके लिखिए – मामा जी वापस लौट आए हैं । **(1)**

खण्ड–ग

१०. पद्यांश को पढ़कर पूछे गए प्रश्नों के उत्तर लिखिए– **(5)**

कुछ मूल्य नहीं वात्सल्य–मात्र, क्या तेरा ?
पर आज अन्य–सा हुआ वत्स भी मेरा ।
थूके, मुझ पर त्रैलोक्य भले ही थूके,
जो कोई जो कह सके , कहे, क्यों चूके ?
छीने न मातृपद किंतु भरत का मुझसे,
हे राम, दुहाई करूँ और क्या तुझसे ?
कहते आते थे यही अभी नरदेही,
'माता न कुमाता, पुत्र कुपुत्र भले ही ।'

अब कहें सभी यह हाय ! विरुद्ध विधाता,
"है पुत्र–पुत्र ही, रहे कुमाता माता ।"
परमार्थ न देखा, पूर्ण स्वार्थ ही साधा,
इस कारण ही तो आज यह बाधा !
युग–युग तक चलती रहे कठोर कहानी –
'रघुकुल में भी थी एक अभागिन रानी ।'
निज जन्म–जन्म में सुने जीव यह मेरा
"धिक्कार ! उसे था महास्वार्थ ने घेरा ।"
"सौ बार धन्य वह एक लाल की माई,
जिस जननी ने है जना भरत–सा भाई ।"
पागल–सी प्रभु के साथ सभा चिल्लाई–
"सौ बार धन्य वह एक लाल की माई |"

१. कैकेयी राम से क्या दुहाई करती है ?
क. कि उसे कड़ी सज़ा दी जाए
ख. कि उसका अपराध क्षमा कर दिया जाए
ग. कि उससे भरत का मातृपद न छीना जाए
घ. कि उससे घृणा न की जाए

२. कैकेयी को किस बात का पश्चाताप था ?
क. वह रघुकुल की अभागिन रानी है
ख. उसे सभी युगों–युगों तक धिक्कारेंगे
ग. उसने लोक–कल्याण की बात न सोचकर केवल अपना स्वार्थ ही देखा
घ. मंथरा दासी की बातों में आ गई

३. सौ बार धन्य वह एक लाल की माई–किसने कहा ?
क. जनता ने
ख. श्रीराम ने
ग. भरत ने
घ. कैकेयी ने

४. युगों–युगों तक कौन–सी कठोर कहानी चलेगी ?
क. रघुकुल में एक अभागिन रानी ने जन्म लिया था
ख. रघुकुल में एक भागिन रानी ने जन्म लिया था
ग. रघुकुल में एक रानी ने जन्म लिया था
घ. रघुकुल में एक माई ने जन्म लिया था

५. किस पंक्ति से पता चलता है कि कैकेयी धन्य थी ?
क. जिस जननी ने है जना भरत–सा भाई
ख. युग–युग तक चलती रहे कठोर कहानी
ग. निज जन्म–जन्म में सुने जीव यह मेरा
घ. धिक्कार! उसे था महास्वार्थ ने घेरा

११. निम्नलिखित प्रश्नों के उत्तर लिखिए । **(3+3)**
१. सोना का दिनभर कार्यकलाप क्या था?
२. बूढ़े बरगद ने पारिजात को क्या समझाया ?

१२. नीचे लिखे प्रश्नों के उत्तर लिखिए । **(3+2)**
१. मनोहर ने सपने में क्या देखा ?
२. कुत्ते और हिरन में क्या अंतर है ?

१३. गद्यांश को पढ़कर पूछे गए प्रश्नों के उत्तर दीजिए– **(5)**

स्वामी जी अमेरिका में करीब तीन साल रहे और वेदांत का प्रचार करते रहे । इसके बाद उन्होंने इंग्लैंड की यात्रा की । उनकी ख्याति पहले ही वहाँ पहुँच चुकी थी । अंग्रेज़ उस समय भारत के शासक थे । उन्हें अपनी ओर आकृष्ट करने में स्वामी जी को प्रांरभ में कुछ कठिनाई हुई, पर अंत में इन सब बाधाओं पर विजय पाई गई । १६ सितंबर, १८८६ को स्वामी जी लगभग चार वर्ष के प्रवास के बाद स्वदेश के लिए रवाना हुए ।भारत के छोटे–बड़े सब मनुष्य उनके यश को सुन–सुनकर उनके दर्शन के लिए उत्कंठित हो रहे थे । उनके दर्शन के लिए लाखों की भीड़ जमा हो जाती थी और लोग उनकी झलक पाने के लिए मंज़िलें तय करके आते थे । स्वामी जी का रूप बड़ा सुंदर और भव्य था । उनका शरीर सबल और सुदृढ़ था, दृष्टि में बिजली का असर था और मुखमंडल पर आत्मतेज का आलोक । कठोर बात शायद उनकी ज़ुबान से कभी नहीं निकली । विश्वविख्यात और विश्ववंदय होते हुए भी उनका स्वभाव अति सरल और व्यवहार अति विनम्र था । उनका पांडित्य अगाध था । वे अंग्रेज़ी के पूर्ण पंडित और अपने समय के सर्वश्रेष्ठ वक्ता थे । वे केवल चार घंटे सोते थे । प्रात: चार बजे उठकर वे जप–ध्यान में लग जाते थे । प्राकृतिक दृश्यों के वे बड़े प्रेमी थे । भोर में जप–तप से निवृत्त होकर मैदान में निकल जाते और प्रकृति –सुषमा का आनंद लेते । उनकी वाणी में ऐसा प्रभाव था कि उनके भाषण श्रोताओं के हदयों पर पत्थर की लकीर बन जाते थे ।

क. स्वामी जी ने अमेरिका में किसका प्रचार किया ?
ख. वे कितने वर्षों के पश्चात भारत लौटे ?
ग. उनकी झलक पाने के लिए लोग कहाँ से आते थे ?
घ. उनके रूप तथा शरीर की क्या विशेषताएँ थीं ?
ङ. उनके भाषण श्रोताओं के हदयों पर पत्थर की लकीर बन जाते थे । क्यों ?

१४. दिए गए प्रश्नों में से <u>किन्हीं तीन</u> के उत्तर लिखिए । **(3+3+3)**

१. नदियों को स्वच्छ रखना क्यों जरुरी है ? इसके लिए आप किस प्रकार योगदान दे सकते हैं ? (मूल्यपरक)
२. गुरु को कुम्हार और शिष्य को घड़ा क्यों कहा गया है ?
३.श्रीराम ने लक्ष्मण को क्या समझाया ?
४. प्रियतम कविता का क्या संदेश है ?

१५. नीचे लिखे प्रश्नों के उत्तर दो–तीन वाक्यों में लिखिए । **(1+1+1+1)**

क. यज्ञ में सबसे पहले किसकी पूजा की गई और क्यों ?
ख. जयद्रथ ने भगवान शंकर से किसलिए वरदान माँगा ?
ग. 'उर्वशी' ने अर्जुन को कौन–सा वरदान तथा कौन–सा शाप दिया ?
घ. अक्षय –पात्र से आपका क्या अभिप्राय है ?

१६. नीचे लिखे प्रश्नों के उत्तर तीन–चार वाक्यों में लिखिए । **(2+2+2)**

क. दुर्योधन ने सभा भवन देखकर क्या संकल्प किया ?
ख. कर्ण ने इंद्र से किस प्रकार अमोघ शक्ति प्राप्त की ?
ग. द्रौपदी के अपमान पर भीम ने क्या प्रतिज्ञा की ?

खण्ड–घ

१७. दिए गए किसी एक विषय पर १०० शब्दों में अनुच्छेद लिखिए । **(5)**

समाचार–पत्र गंगा प्रदूषण

१८ फ़ीस माफ कराने के लिए प्रधानाचार्य को पत्र लिखिए । **(5)**

अथवा

नगर निगम के स्वास्थ्य अधिकारी को अपने मोहल्ले की सफाई व्यवस्था को सुधारने के लिए पत्र लिखिए ।

SINDHI HIGH SCHOOL
SUMMATIVE ASSESSMENT – II (2015 – 16)
SUBJECT:-L3 SANSKRIT

NAME:_____ **MARKS:-30**

CLASS :- VII SEC:_____ Roll no:-_____ **TIME:- 1hrs**

DATE:- **NO. OF SIDES: 03**

==========

क खण्डः :– अपठित गद्यांशम्

I.गद्यांशं पठित्वा उत्तरतः–

प्रमोदस्य गृहस्य समीपे एकम् उद्यानम् अस्ति । तत्र विविधाः वृक्षाः लताः च सन्ति । उद्याने विविधवर्णानि पुष्पाणि विकसन्ति । जनाः तत्र भ्रमन्ति व्यायामं च कुर्वन्ति । वृक्षेषु खगाः कूजन्ति भ्रमराः च मधुसंग्रहं कुर्वन्ति।

१) एकपदेन उत्तरतः–

1

अ) उद्याने के कूजन्ति?_____

आ) उद्यानं कस्य गृहस्य समीपे अस्ति?_____

२) पूर्णवाक्येन उत्तरतः–

1

१. विविधाः वृक्षाः लताः कुत्र सन्ति?_____

३) निर्देशानुसारम् उत्तरत–

2

अ) 'दूरे' पदस्य विलोम शब्दः_____ (गृहस्य, एकम्, समीपे)

आ) विकसन्ति पदस्य कर्तृ शब्दः_____ (विविधवर्णानि, पुष्पाणि, उद्याने)

इ) पुष्पेषु. ..... अत्र का विभक्तिः_____ (सप्तमी, तृतीया, प्रथमा)

ई) वृक्षाः . . इति शब्दस्य विशेषण शब्दः_____(विविधाः, सन्ति, लताः)

ख खण्डः :– रचनात्मक कार्यम्

२)

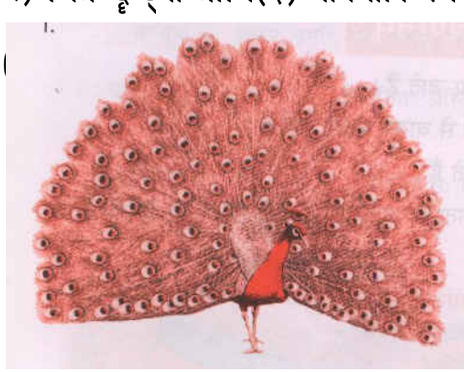

चित्रं दृष्ट्वा त्रीणि(३) वाक्यानि रचयतः–

मञ्जूषा — मयूरः, पक्षाः, सुन्दराः, राष्ट्रियः, नृत्यति

१ _____

२. _____

३. _____

३) कथां पूरयतः–

4

–––––काकः आसीत् । सः –––––आसीत् । –––––पश्यति । कुत्रापि––––नास्ति । दूरे ––––घटं पश्यति । परन्तु ––––––जलमासीत् । किं करोमि इति ––––––––। एकम् उपायम् –––––––।

{ एकम्, चिन्तयति, पिपासितः, करोति, एकः, किञ्चित् , सर्वत्र, जलम् }

ग खण्डः व्याकरण भागः

४) वर्णविच्छेदनं/संयोजनं कुरुतः–

2

अ) क्+आ+र्+य्+अ+म्=_____

आ) ग्रहनक्षत्राणि ग्+___+___+ह्+अ+न्+अ+___+___+अ+त्+__+आ+ण्+__

५) उचित धातु रूपं लिखतः–

2

अ) त्वं_____ (लिखत, लिखथ, लिखसि)

आ) आवां_____ (हसावः, हसामः, हसन्ति)

६) संशोधनं कृत्वा लिखतः_

3

अ) सः **हस्तात्** खादति_____(हस्तस्य, हस्तेन, हस्तः)

आ) सा **चलन्ति**_____ (चलति, चलसि, चलामि)

इ) **तत्** पत्राणि पतन्ति_____(तस्य, तानि, तान्)

खण्डः घ

७. गद्यांशं पठित्वा उत्तरतः–

अहं कृषकः अस्मि । अहं हलेन क्षेत्रं कर्षामि । जनेभ्यः अन्नानि वस्त्राणि च यच्छामि । अहं दिवा नक्तं कार्यं करोमि । मम जीवनं परोपकाराय ।

१) एकपदेन उत्तरतः–

1

अ) केन क्षेत्रं कर्षति?––––––––।

आ) केभ्यः दिवा–नक्तं कार्यं करोति?––––––––।

२) पूर्ण वाक्येन उत्तरतः–

1

१. कृषक: जनेभ्य: किं यच्छति?----------

३) **निर्देशानुसारम् उत्तरत–**

2

१. परोपकाराय मम जीवनम्. . . प्रश्ननिर्माणं कुरुत।-------(काय, कस्मै, क:)

२) **ददामि** शब्दस्य स्थाने एतदस्ति।------(अस्मि, करोमि, यच्छामि)

८.पद्यांशं पठित्वा उत्तरत:–

छायामन्यस्य कुर्वन्ति तिष्ठन्ति स्वयमातपे।

फलान्यपि परार्थाय वृक्षा: सत्पुरुषा: इव॥

१) एक पदेन उत्तरत:–

1

अ) वृक्षा: कुत्र तिष्ठन्ति?---------।

आ) फलानि कस्मै ददाति?------।

२) पूर्ण वाक्येन उत्तरत:–

1

१) वृक्षा: किमर्थं सत्पुरुषा:इव?----------

३)निर्देशानुसारम् उत्तरत–

2

१) **तरव:** ..... अस्य समान शब्द:-------(फलानि, वृक्षा:, सत्पुरुषा:)

२) कुर्वन्ति. . . पुरुष – वचनम्--------(प्रथम–एकवचनम्, उत्तम–बहुवचनम्, प्रथम– बहुवचनम्)

९. नाट्यांशं पठित्वा उत्तरत:–

आदित्य::– अहो! ग्रीष्मावकाशे अहं तु चिरकालं शयनं करिष्यामि, दूरदर्शनं द्रक्ष्यामि , किमपि न पठिष्यामि । रहीम ! त्वं किं करिष्यसि ?

रहीम::– अहं तु आगरानगरं , गमिष्यामि । मम मातामही तत्र वसति । अहं आगरानगरे स्थितं ताजमहल–स्मारकं द्रक्ष्यामि ।

आदित्य::– शोभनम्। सौम्य! मित्र ! त्वं किं करिष्यसि?

सौम्य::– अहं चिन्तयामि ! किमपि मनोरञ्जकं कार्यं करिष्यामि । तेन स्वास्थ्यलाभ: भविष्यति ।

१) एकपदेन उत्तरत:–

1

अ) चिरकालं क: शयति?----------। आ) रहीम: कुत्र गमिष्यति?----------।

२) पूर्णवाक्येन उत्तरत:–

1

१) कस्य मातामही आगरा नगरे वसति ? ----------

३) निर्देशानुसारम् उत्तरत–

2

१) अस्मिन् भागे ––––––– पात्राणि सन्ति । (२, ३, ४)

२) पठिष्यामि––––––– कालः । (वर्तमान, भूत, भविष्यत्)

****

३)निर्देशानुसारम् उत्तरत–

2

१) **तरवः** ..... अस्य समान शब्दः–––––––(फलानि, वृक्षाः, सत्पुरुषाः)

२) कुर्वन्ति. . . पुरुष – वचनम्––––––––(प्रथम–एकवचनम्, उत्तम–बहुवचनम्, प्रथम– बहुवचनम्)

९. नाट्यांशं पठित्वा उत्तरतः–

आदित्यः:– अहो! ग्रीष्मावकाशे अहं तु चिरकालं शयनं करिष्यामि, दूरदर्शनं द्रक्ष्यामि , किमपि न पठिष्यामि । रहीम ! त्वं किं करिष्यसि ?

रहीमः:– अहं तु आगरानगरं , गमिष्यामि । मम मातामही तत्र वसति । अहं आगरानगरे स्थितं ताजमहल–स्मारकं द्रक्ष्यामि ।

आदित्यः:– शोभनम्। सौम्य! मित्र ! त्वं किं करिष्यसि?

सौम्यः:– अहं चिन्तयामि ! किमपि मनोरञ्जकं कार्यं करिष्यामि । तेन स्वास्थ्यलाभः भविष्यति ।

१) एकपदेन उत्तरतः–

1

अ) चिरकालं कः शयति?––––––––––। आ) रहीमः कुत्र गमिष्यति?––––––––––––।

२) पूर्णवाक्येन उत्तरतः–

1

१) कस्य मातामही आगरा नगरे वसति ? ––––––––––

३) निर्देशानुसारम् उत्तरत–

2

१) अस्मिन् भागे ––––––– पात्राणि सन्ति । (२, ३, ४)

२) पठिष्यामि––––––– कालः । (वर्तमान, भूत, भविष्यत्)

SINDHI HIGH SCHOOL
SUMMATIVE ASSESSMENT – II (2015 – 16)
SUBJECT:-GENERAL SCIENCE

CLASS : VII **MARKS:- 90**
DATE:- **TIME:- 2 ½ hrs**
NO. OF SIDES:- 04

==========

I. Choose the correct answer from the following options: (1x15=15)

1. One century is equal to_____
   (a) 100 years (b)10 years (c) 1/100 year (d) 1/10 year

2. The heating elements in heater, toaster etc is made up of an alloy _____
   (a) Tungsten (b) Nichrome (c) Steel (d) Brass

3. South West monsoon wind flows from ____
   (a) Land towards ocean (b) Ocean towards land
   (c) Land towards land (d) Ocean towards ocean

4. Which condition is necessary for development of cyclonic storm?
   (a) Warm sea temperature (b) Very low pressure
   (c) High speed wind (d) All the above

5. Electric bell is based on the principle of _____
   (a) Electricity (b) Electromagnetic induction
   (c) Electromagnets (d) None

6. What is not true about an antacid :
   (a) it is a weak base (b) it relieves from acidity
   (c) it turns red litmus blue (d) it is obtained from animals

7. Which one of the following is used to dissolve noble metals like gold and platinum :
   (a) Aqua regia (b) Alcohol
   (c) Concentrated nitric acid (d) Concentrated sulphuric acid

8. The total percentage of fresh water available on the earth is :
   (a) 0.01% (b) 0.09% (c) 0.59% (d) 2%

9. Which one of the following should not be drained as waste water in drainage pipes :
   (a) household cleansers (b) medicines
   (c) boiled tea leaves and solid food particles (d) all of them

10. Water logging occurs in
   (a) sandy soil (b) clayey soil (c) silt (d) humus

11. Which of these structures help in preventing the blood from flowing back?
   (a) Capillaries (b)Valves
   (c) Arteries (d) Veins

12. The process of transpiration takes place in
   (a) Flowers (b) Roots (c) Stem (d) Leaves

13. Mature ovary forms the
   (a) Stamen (b) Pistil (c) Fruit (d) Ovule

14. In human beings, most of the nutrients are absorbed by the
   (a) Liver (b)Pancreas
   (c)Stomach (d)Small intestine

15. Fungi belongs to which of these groups
   (a) carnivore (b)decomposers
   (c) herbivore (d) scavenger.

II. Answer the following questions : (1x 6 = 6)

16. Give a suitable example to show that motion and rest are relative

17. What is the function of the metal strip in an electric bell?

18. How does toothpaste help to prevent tooth decay ?

19. Define leaching.

20. Differentiate between Incisors and Canines

21. Construct a food chain found in the forest ecosystem

III Answer the following questions : (2x9=18)

22. An athlete is running with a speed of 10m/s and a cyclist is moving with a speed of 24km/hr. Who is more faster ?

23. (a) Mention any 2 precautions to be taken during a cyclone.
    (b) Radha hears about a cyclone in Radio and informs her friends and relatives to take precautions. What value will you infer from this?

24. Discuss the two factors on which wind current depends on.

25. Write any one use of the following :
    (a) benzoic acid (b) Ammonia
    (c) sodium hydroxide (d) tartaric acid

26. How will you distinguish between an acid and a base by using
    (a) purple cabbage extract (b) phenolphthalein

27. "Although water found in oceans is not fit for human consumption , it plays an important role on the earth." Justify.

28. As a future citizen of the country what measures do you feel should be adopted to conserve our forest resources for the future generations.

29. Differentiate between :
    (a) Self pollination and cross pollination
    (b) Budding and binary fission

30. Complete the blanks in the given table.

ORGAN	DIGESTIVE JUICE	FUNCTION
Mouth	__(a)_____	Break down of carbohydrates
____(b)_____	Bile juice	_____(c)_____
Pancreas	Pancreatic juice	_____(d)_____

IV. Answer the following questions : (3x12=36)

31. (a) What was the need to measure time?
    (b) Name the different types of ancient clocks.

32. What is the purpose of fuse? What kind of substance is used in fuse? What type of fuse are used in modern days?

33. What is a Tornado? What is the other name for it? What type of wind movement is seen here?

34. Draw a distance time graph for the given data.

Distance in m	25	50	75	75	75	125	175	200
Time in sec	5	10	15	20	25	30	35	40

35. How does a septic tank work as a method of low cost sewage disposal ?
Explain it's structure and function with an outline diagram.

36. What is evaporation? Write any 2 important significances of evaporation in daily life.

37. How does deforestation cause soil erosion ?
Explain afforestation and terrace farming as methods of soil conservation.

38. A sample of soil weighs 35.5 grams when 50 ml water is poured in it in a percolation pipe. After drying in an oven overnight , the soil is weighed again and the dry weight is 30.1 grams. Calculate the percentage water holding capacity of the given soil .

39.

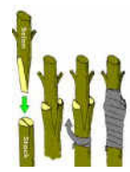

(a) Identify the type of artificial vegetative propogation shown in the fig
(b) Name any other type of natural type of vegetative propogation.
(c) List its advantages with an example.

40. Explain the role of the following in the human digestive system
(a)HCL (b) Villi (c) Tongue

[P.T.O]

35. How does a septic tank work as a method of low cost sewage disposal ?
Explain it's structure and function with an outline diagram.

36. What is evaporation? Write any 2 important significances of evaporation in daily life.

37. How does deforestation cause soil erosion ?
Explain afforestation and terrace farming as methods of soil conservation.

38. A sample of soil weighs 35.5 grams when 50 ml water is poured in it in a percolation pipe. After drying in an oven overnight , the soil is weighed again and the dry weight is 30.1 grams. Calculate the percentage water holding capacity of the given soil .

39.

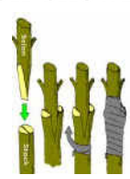

(a) Identify the type of artificial vegetative propogation shown in the fig
(b) Name any other type of natural type of vegetative propogation.
(c) List its advantages with an example.

40. Explain the role of the following in the human digestive system
(a)HCL (b) Villi (c) Tongue

[P.T.O]

26.

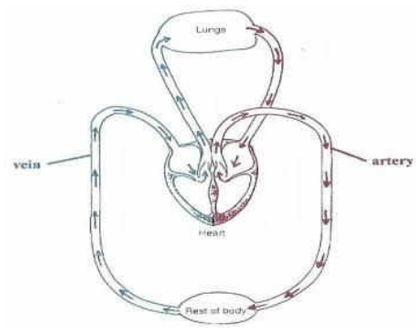

Study the given schematic diagram of blood flow in the of heart and answer the following questions
(a) Name the chambers of the heart.
(b) Name the blood vessel that carries blood from the lungs to the heart. What type of blood is it?
(c) Name the blood vessels that carry blood from the different parts of the body to the heart.

27. Plants lose out water throughout the day but water is essential for the process of photosynthesis
(a) How are plants able to balance the water in their body?
(b) Name the two forces that enable the plant to overcome the above situation.
(c) How are the plants benefitted by the loss of water?

V. Answer the following questions : (5x3=15)

28. (a) Explain with the help of a diagram an activity to make electromagnets
(b) Mention any two applications of electromagnets.

29. (a) What determines the nature of a salt as acidic basic or neutral ? Explain.
(b) Explain neutralisation on the following points :
(i) Definition
(ii) A neat and labelled diagram showing the process.
(iii) A chemical reaction between hydrochloric acid and sodium hydroxide with formula equation.

30. Draw a neat and labeled diagram of human urinary system and explain their functions.

****

SINDHI HIGH SCHOOL BENGALURU

SUMMATIVE ASSESSMENT –2 (2015 – 16)

Class: VII | Date : 31/03/16

Sub: Social Studies | Time: 2 ½ hrs

No of printed sides: 3 | Max Marks:90

1. Name the ruler who patronized Telugu language. [1]

2. Identify the dynasty that had its capital at Thanjavur ? [1]

3. Who were the Banjaras? [1]

4. Define - health? [1]

5. What do you understand by the term medical tourists? [1]

6. Explain - Retailer? [1]

7. Name the largest river basin in the world. [1]

8. In the Prairies, trees are found mostly along the river course. [1]

9. Deserts are unfavourable for the thick cover of vegetation, still some plants , shrubs and trees manage to survive. How? [1]

10. Explain Shivaji's administration. [3]

11. What were the reasons for the decline of Mughal empire. Any 3 [3]

12. The Government of India has taken welfare measure for the betterment of tribals. What was the need for such special attention? [3]

13. Discuss the role played by media in a democracy. [3]

14. Explain the concept of glass ceiling and reverse glass ceiling. [3]

15. Elaborate the factors affecting people's access to markets. [3]

16. Why do we say that the traders who set shops in weekly markets have a lot of benefits? [3]

17. 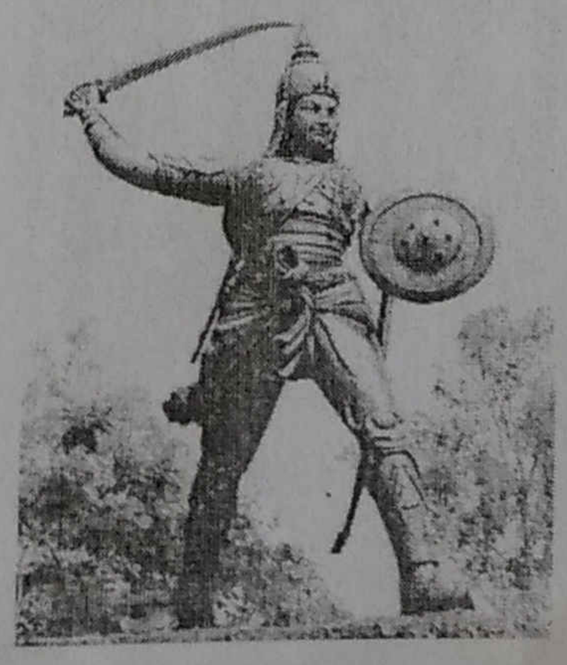

i) Identify the tribal queen.

ii) Where did her tribe live?

iii) How did her tribe become rich and powerful?

[3]

18. Describe the main characteristics of Tropical Rain Forests. [3]

19. Why has tourism become an important occupation in a cold desert like Ladakh? [3]

20.

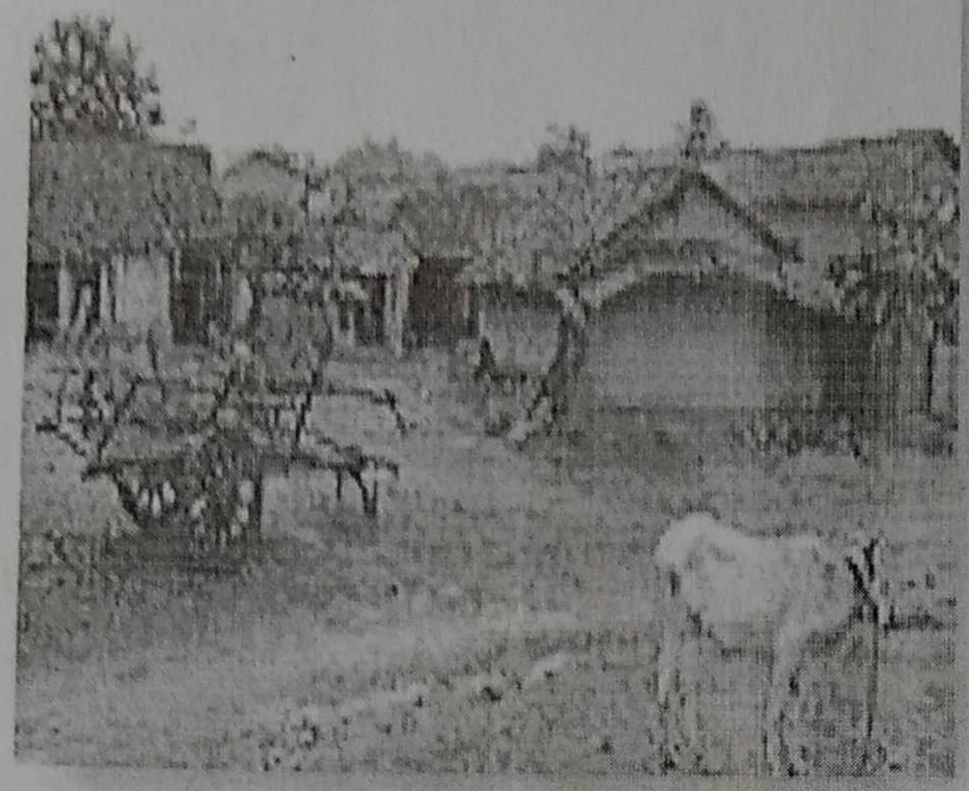

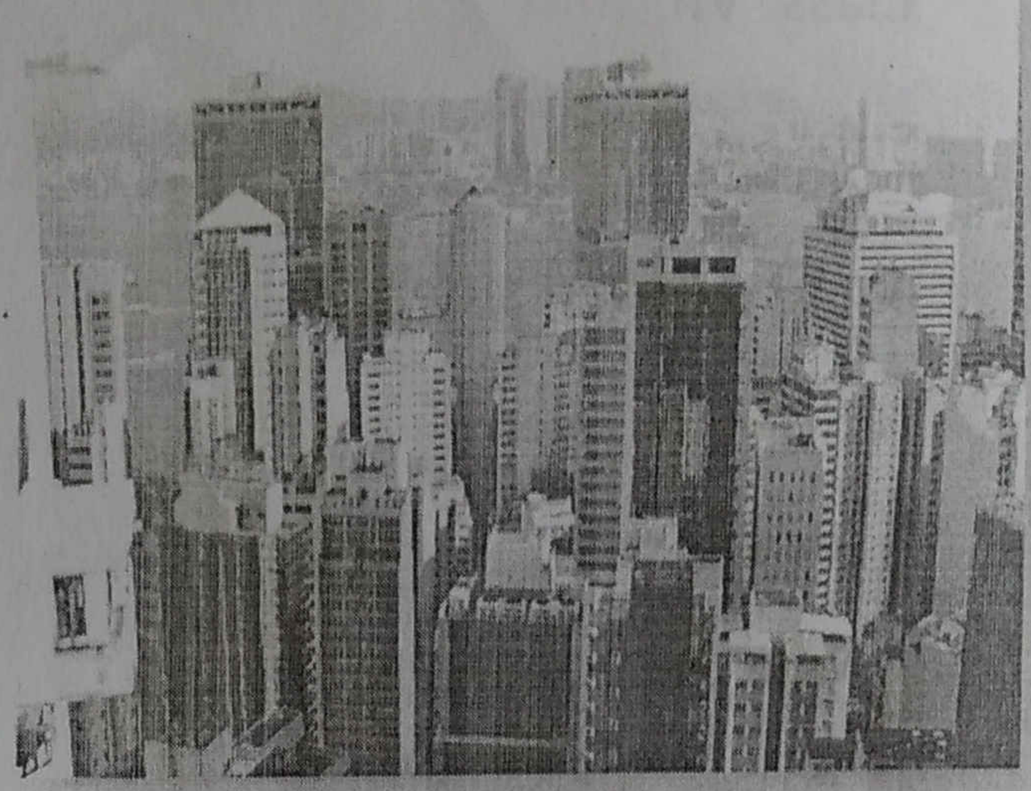

Identify the type of settlements the pictures represent. Write the features of each, of these settlements. [3]

21. Vegetation cover on the surface of the earth is crucial to the survival and growth of a variety of life forms but human interference has destroyed the natural vegetation. Can we ensure sustainable development without disturbing the nature. [3]

22.i) Women are portrayed as heroic figures in the Rajput Kingdom. Discuss

ii) Distinguish between the dance forms that originated in Kerala and Odissa. [2+3]

23 i) Towns and cities have always been a crowded place than the villages. Why?

ii) In South India , temples were the centres of multiple nature of activities. Why? [2+3]

24 i) Analyse the main features of Shankara's Advaita philosophy.

ii) Explain the features of a Khanqah. [2+3]

25 i) Discuss the Constitutional measures that help to ensure health for all.

ii) Compare public and private healthcare services. [2+3]

26 i) What could be the reason behind public figures featuring in social advertisements ?

ii)

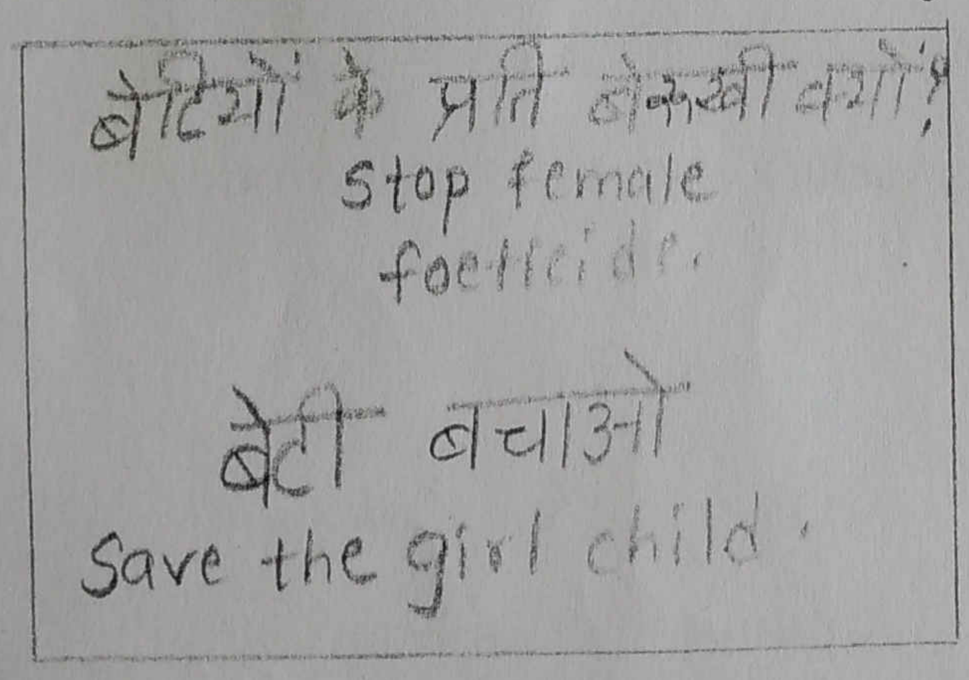

Identify the kind of advertisement. What are its objectives? [2+3]

27 i) The media is at times called gendered media. Explain.

ii) Analyse the Constitutional provisions for gender equality. [2+3]

28 i) Despite the harsh climate, life in the Sahara is quite active .Describe.

ii) Development in technology affects means of communication. The various means of communication have helped in bringing people closer. Explain. [2+3]

29 i) The Amazon Basin is called the' Gigantic Zoo'. Interpret.

ii) The Topography of the Ganga and Brahmaputra Basin is varied and so is the vegetation. Analyse. [2+3]

30 i) The Prairies are called 'The Granary of the World'. Discuss.

ii) Which mineral deposits are found in the temperate grasslands of Africa? Give details. [2+3]

Xeroxed

Sindhi High School,
Summative Assessment-2 2015-2016
Subject : English

Class : VII **Marks : 90**
Date:- 29-3-2016 **No of sides : 07** **Time :- 2 ½ hrs**

This paper consists of :
Section A : Reading : 20 marks
Section B : Writing : 25 marks
Section C : Grammar : 20 marks
Section D : Literature: 25 marks
All sections are compulsory.

Section A : Reading(20 Marks)

1. Read the passage carefully and answer the questions.

1. It is interesting to note how different creatures defend themselves when in danger. The chameleon is a tree lizard, which can change its colour to camouflage itself by blending it perfectly with its background. The pangolin's back is covered with overlapping scales and at the slightest danger it tucks its head between its legs and rolls itself into a ball. The scorpion which is closely related to the spider family has a long jointed tail with a sting at the end. The scorpion's sting is said to be very dangerous, particularly to humans. The porcupine fish's body is covered with prickly spikes. When in danger it puffs itself up and the spikes stick out. Any sea animal would get a shock if it tried to eat this ball of prickles.
2. If we begin to think of strange defence mechanisms, the octopus, that has eight strong rubbery arms, called tentacles, could be described as a real marvel of nature. Some octopi release a cloud of black ink into the water and hide in it. Other octopi are cleverer. Instead of hiding inside the ink cloud, they release it in one direction and scurry away in another direction, leaving the predator with nothing but a mouthful of ink. In addition to confusing the predator's sense of sight, these ink clouds also confuse their sense of smell. If an octopus cannot be seen or smelt, it obviously has a much higher chance of escaping an attack.
3. There are two other devices the octopi use to defend themselves. Some varieties of octopi have the ability to change their skin to the colour and texture of seaweed or coral allowing them to blend in with their environment. And some octopi can shed a little limb and regrow it later as a lizard can regrow its tail. If a predator catches a tentacle, the octopus sheds it immediately frees itself and swims away. Of course, it grows another tentacle later to replace the lost one. Isn't that interesting?

1A) Answer the following questions briefly

i) What is common to a chameleon and some octopi? (2)

ii) How do other octopi use the cloud of black ink they release? (1)

iii) What is covered on a pangolin's back and how does it protect itself? (2)

1B) Complete the following; **(1x3=3M)**

i) If an octopus cannot be seen _____.

ii) The porcupine fish defends itself in danger _____.

iii) When a predator catches a tentacle _____.

1C) Find words in the passage having the same meaning for the given phrases. **(1/2x4=2)**

i) the ability to hide oneself by blending with the background (para1)

ii)astonishment (para2)

iii) any animal that lives by preying on other animals (para 2)

iv) protect or act against an attack (para 3)

2. Read the poem carefully: **(1x5=5)**

THE PEDDLER'S CARAVAN

I wish I lived in a caravan,
With a horse to drive, like a peddler-man!
Where he comes from nobody knows,
Or where he goes to, but on he goes!

His caravan has windows two,
And a chimney of tin, that the smoke comes through;
He has a wife, with a baby brown,
And they go riding from town to town.

Chairs to mend, and delf to sell!
He clashes the basins like a bell;
Tea-trays, baskets ranged in order,
Plates, with alphabets round the border!

The roads are brown, and the sea is green,
But his house is like a bathing-machine;
The world is round, and he can ride,
Rumble and slash, to the other side!

With the peddler-man I should like to roam,
And write a book when I came home;
All the people would read my book,
Just like the Travels of Captain Cook!

William Brighty Rands [1823-1882]

Answer the questions by choosing the right option:

i)**The pedlar-man**

a) is a wealthy merchant. b) is a thief
c) mends chairs and sells petty things d) One who has wealth.

ii)**The pedlar-man's wife cooks food**

a) inside the caravan b)on top of the caravan
c) on the road d) in a house

iii)**A caravan is**

a) a hut b) a boat house c) a palace d) a house on wheels.

iv)**The pedlar-man**

a)has a permanent home b) lives on rent
c) leads a nomadic life d) none

v) **When a traveller writes about his experiences ,the piece is called**

a) a travelogue b) an encyclopaedia c)an atlas d) a novel

3. **Read the following passage and answer the questions that follow.**

(1 x 5 = 5)

Reflecting on his cricketing career, legendary batsman Rahul Dravid has said that playing for India has humbled him. 'It made me give joy to a lot of people by just playing the sport I love. I have experienced, like I said, great joy, I have experienced some unbelievable victories and I have experienced crushing defeats in my career as a first-class cricketer. What I have realized with it is that everything does pass and we can endure and we can survive. It made me appreciate how lucky I was to be able to do what I did for so long', said Dravid. He expressed his gratitude towards his seniors whom he considered his heroes.

'As a young boy I dreamt of just getting an autograph from them and just be able to meet them! This sport and this game has given me a chance to interact with some of them,' Dravid said. 'Here I would like to thank all my senior cricketers , all my heroes, all my role models, for inspiring me, for leaving behind a legacy that I was very conscious of,' he added.

Dravid hailed the contribution of all those people who acted as the backbone of the game making any cricketing event successful. ' I would like to put on record and recognize the people who work behind the scenes in cricket- grounds men, scorers,

umpires, people who organize the game. Wherever you go in India, there are so many people who selflessly do honorary jobs to make this game possible for us, to set the stage for us. Without their contributions, these hundreds would still have been possible but these memories for me would not have been possible,' he said.

i) **Dravid expressed his gratitude towards his heroes because they**

a) explained the rules of cricket b) humbled him
c) left behind a legacy he was very conscious of d) made a cricketing event successful

ii.) **The two contrasting things Dravid experienced in his career were**

a) joy and sadness b)unbelievable victories and crushing defeat
c) selfishness and selflessness d) all of the above

iii) **The word that means 'we can continue for long' is**

a) humility b) survival c) possibility d) availability.

iv) **The word that refers to people who make a cricketing event successful is**

a) Groundsmen b) backbone c) heroes d) seniors

v) **He was inspired by**

a) all his seniors b) his role models
c)his umpires d) all his role models, his seniors and his heroes .

Section-B: Writing (25 Marks)

4. You are Headboy/Headgirl of your school. Draft a notice for your school notice-board about the weeklong trip to Dehradun in not more than 50 words giving all the necessary details. Sign yourself as Roopa/Rohan. Put the notice in a box. (4)

5.Imagine you are the 'Coin' .Write an autobiography of 120 words. (6)

6. Write a letter to the Principal of your school seeking permission for a day's absence to enable you to attend the wedding of your sister/brother. (7)

7. **One morning I woke up and found myself famous----------** .Complete the given story. Suggest a suitable title for the story. (150 words) (8)

Section- C Grammar (20 Marks):

8. Write the correct form of the word given in the brackets to complete the passage. **(1/2 x 8 = 4)**

Thieves were (a) _____ (hold) the manager of the Ridgeway Hotel at gunpoint last night. During the sdaring raid in which they (b) _____ (take) nearly 50,0000 from the hotel safe. They also (c) _____ (break) into several rooms and (d)

_____ (carry) away articles of great value .The thieves made their escape through the kitchen, where they (e) _____ (damage), several equipments. They also (f) _____ (injure) the chef when he tried to stop them and (g) _____ (leave) him lying unconscious on the floor. The Police(h) _____ (arrest) the thieves early in the morning.

9. There is an error in each line in the following paragraph against which a blank space is given. Underline the error and write your correction from the given options in the space provided. **(½ x 8 = 4)**

Are you afraid <u>with</u> my dog, spot?	e.g. <u>of</u>
No , not when he's on his kennel	a) _____
I am afraid of him only when it runs behind me!	b) _____
Spot runs through children when	c) _____
he wants to play by them. He can do tricks	d) _____
and run errands to us .When I throw a ball	e) _____
up in the air, he catches it before it fall	f) _____
below the ground. Every morning, he holds the newspaper	g) _____
into his teeth and leaves it on Grandma's bed.	h) _____

10. Complete the passage with appropriate words. **(1/2 x 8 = 4)**

Most UFO sightings occur (a)_____ night, either late in the evening or in the early hours of the morning. (b)_____, they take place on a dark moonless night when the person (c)_____alone on a country road. This eerie atmosphere is perfect (d)_____playing tricks on a person's imagination. Police and newspaper officers are often swamped (e) _____calls when something strange is seen in the skies. (f) _____an explanation is given, most people are happy to accept it. But (g) _____ people are hard to convince. However, with (h)_____sightings, the interest is increasing.

11. Choose the sentence that has been written in passive voice appropriately and write your answer in your answer script. **(1 x4 =4)**

a) Rimi made a special cake for everyone

i) A special cake by Rimi was made for everyone.
ii) A special cake was made by Rimi for everyone.
iii) Everyone ate the special cake made by Rimi.
iv)A special cake for everyone was baked by Rimi.

b) The creator of a comic book thinks of a theme.

i)A theme is thought of by the creator of a comic book.
ii)A theme was thought of by the creator of a comic book.
iii)A theme is thought of by the creator of the comic book.
iv)The theme was thought of by the creator of a comic book.

c) **You can download the e-book from an online store.**
i) From an online store the e-book could be downloaded.
ii) The e-book can be downloaded from the online store.
iii)The e-book can be downloaded from an online store.
iv) From an online store you can download the e-book.

d. **The customers formed a queue.**
i) A queue is formed by the customers.
ii) A queue was formed by a customer.
iii)The queue was formed by the customers.
iv)A queue was formed by the customers.

12. Rearrange the following group of words and phrases to make meaningful sentences. **(1x4=4)**

The first one has been done for you .

a) **pan/take/three/of water/in cups/a**

Eg: Take three cups of water in a pan.

b) till /the water/put/heat/on the/ pan/the/boils/stove/and
c) and/ tea leave/ the heat/to/ lower/the water/add/tea spoons/two/of
d) for/let/simmer/two minutes/ the water/ more
e) into/sugar and milk/now/the tea/three cups/pour/add/and

Section D: Literature (25 Marks)

13. Read the extracts and answer the questions. Question A and B should be answered by choosing the right option. **(3 x 3 = 9)**

13A. No Mr. Gilchrist, Sir, I never said a word – not one word!

i) Who is the speaker of the above sentence?
a) Mr. Watson. b) Mr. Bannister
c) Mr Soames. d) Mr. Holmes

ii) What is the speaker referring to in the above sentence?
a) the pencil shavings on the floor b) the tea tray was not in his hand
c) his own illness d) the leaked question paper

iii) Why would he not say anything?
a) He was shocked b) He was disappointed
c) he was loyal d) he wanted to be punished

13 B. The waves beside them danced; but they
Out-did the sparkling waves in glee;
A poet could not but be gay,
In such a jocund company:

i) What is the figure of speech used by the poet?
a) Personification b) Metaphor
c) Simile d) Repetition

ii) What is it that has made the poets so gay?

a) The clouds
b) the stars
c) The lake
d) the daffodils

iii) What is the wealth the poet is speaking about?

a) illusion
b) melancholy
c) pleasure
d) friendship

13C. "Why does your face shine so? And why have you smiled only these three times?

a) Who is the speaker?
b) Why did his face shine so?
c) Why did he smile only three times?

14. Answer any 4 of the following questions. (2 x 4 = 8)

a) What does the narrator mean when he says 'I know now, we were never richer than we were at the moment when Dad made that phone call'?

b) What is it that finally turns Joe's tragic failure into a funny dinner?

c) What was the central character's mission? How did he plan to accomplish it?

d) What effect did the 'host of golden daffodils 'have on the poet's feelings?

e) Why did Michael cut the nobleman's leather into two?

15. Answer any one of the following: (8)

That's easy enough and I like the idea. I'm longing for something to do'. Write the character sketch of Jo based on the above dialogue. (Word Limit: 100)

OR

Imagine yourself to be Gilchrist the scholar and athlete. Write a diary entry about how you felt in 100 words.

xxxxxxxxx